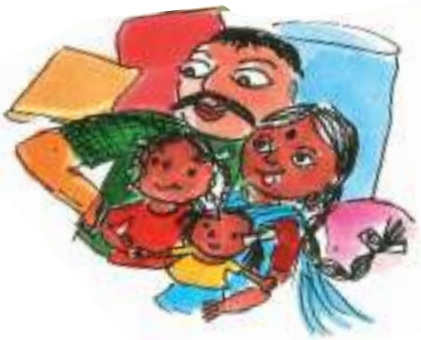

❋ સિમરન કયો થેલો ઊંચકી શકશે તેનું અનુમાન કરો.

❋ કોણ શું ઊંચકી શકશે તેનું અનુમાન કરો.

(અ) તેના પિતાજી ?_____

(બ) તેની માતા ? _____

(ક) તેની નાની બહેન ?_____

❋ શું સીમરન કોઈપણ બે થેલા એક સાથે ઊંચકી શકશે ? જો હા તો કયા-કયા ? _____

❋ તમે કયો થેલો ઊંચકી શકશો ? અનુમાન કરો._____

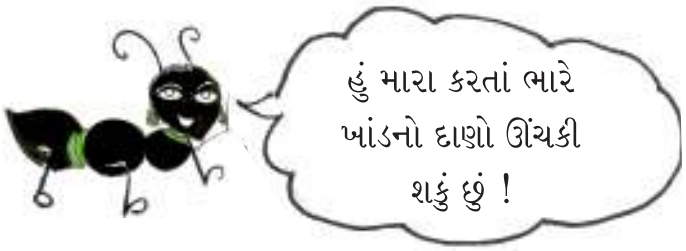


❋ આપેલા પ્રાણી/પક્ષીના ચિત્રને તે ઊંચકી શકે તેવા વજનના ચિત્ર સાથે યોગ્ય રીતે જોડો.

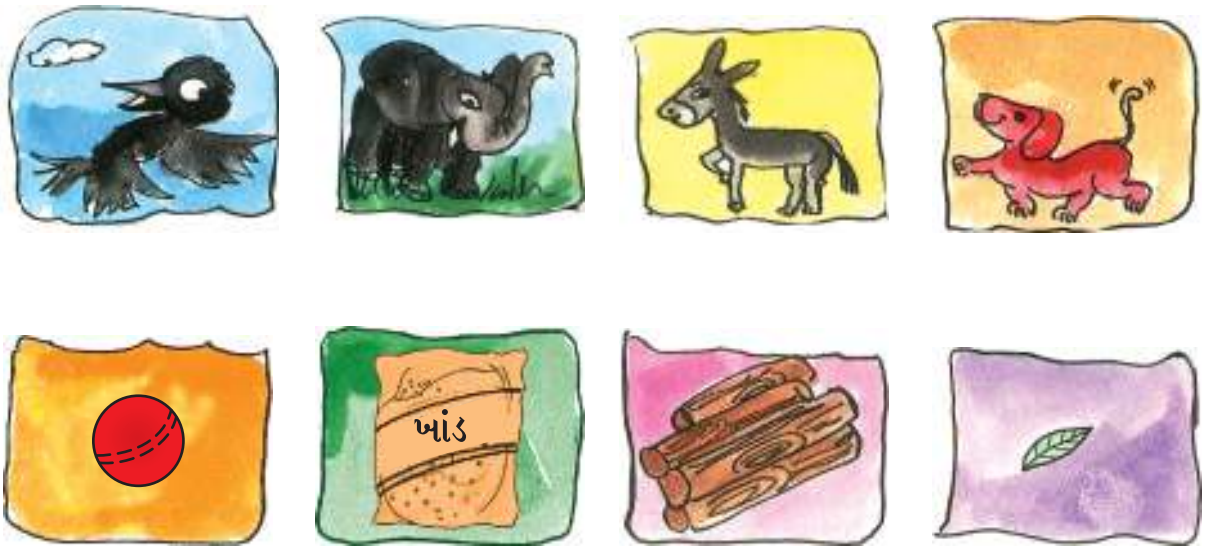

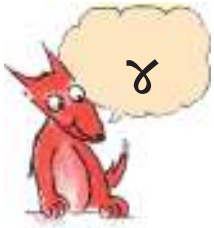


# દસ-દસની ગણતરી

## પીલું અને ચાલાક શિયાળ

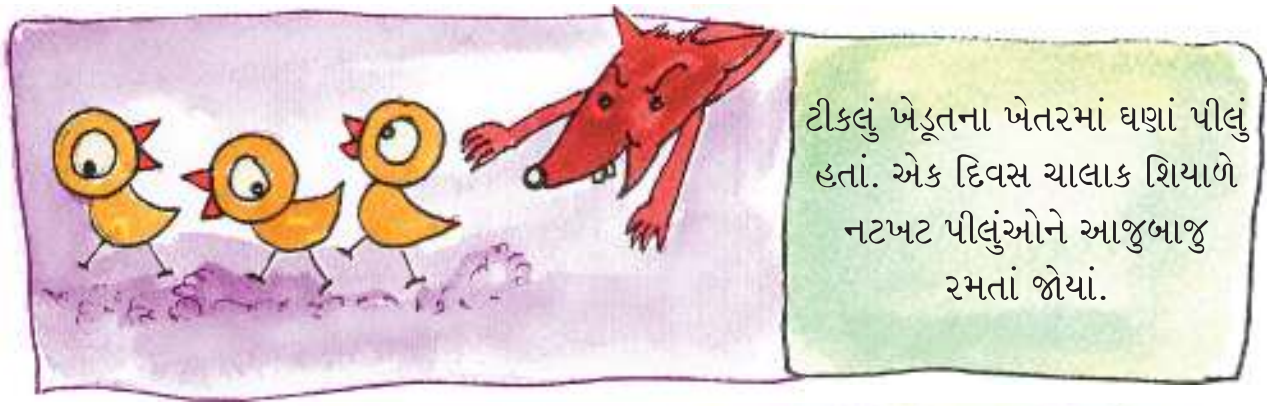


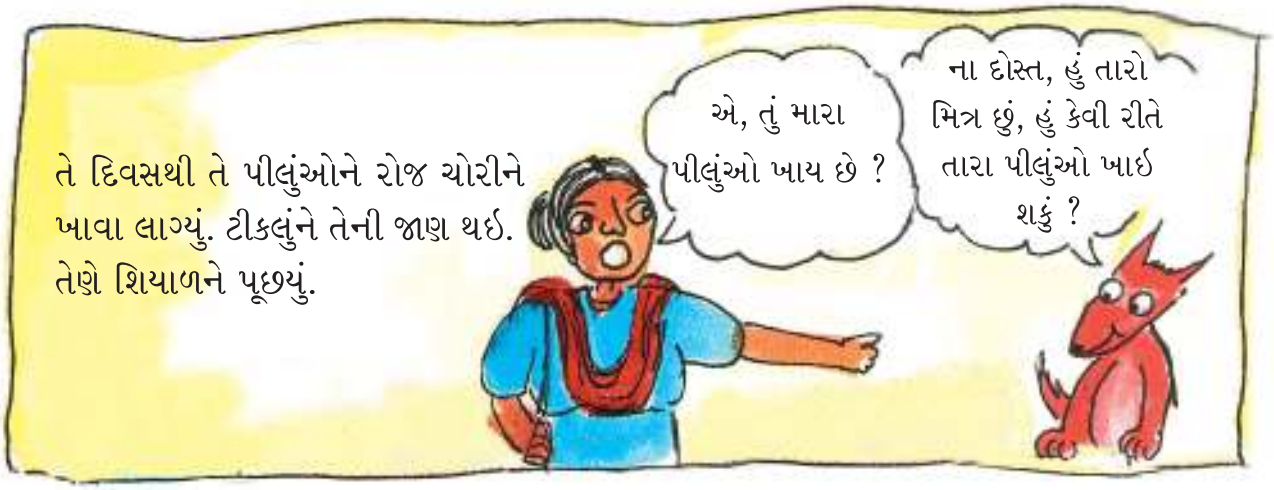


ટીકલુંએ રોજ સવારે અને સાંજે પીલુંઓને ગણવાનું વિચાર્યું. પરંતુ પીલુંઓ અહીં - તહીં ફરતાં હતાં. તેણે કહ્યું, હું ૧૦ પીલુંઓને એક ટોપલીમાં મૂકીશ અને તેમને ગણીશ પછી જો એક પણ પીલું ઓછું થશે તો શિયાળને મોટો ઠપકો આપીશ.

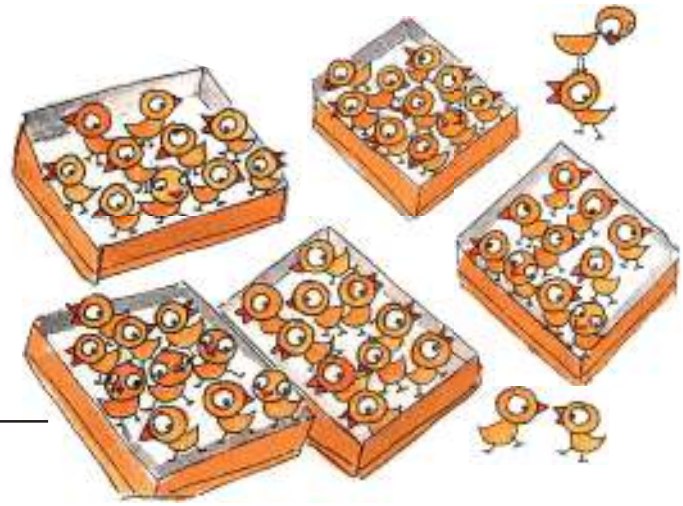

સવારમાં તેણે બધા પીલું ગણ્યાં.

- ૧૦ પીલુંની એક એવી કેટલી ટોપલી છે ? _____
- બધાં મળીને કુલ કેટલાં પીલું છે ? ૫૦ + ૪ = _____

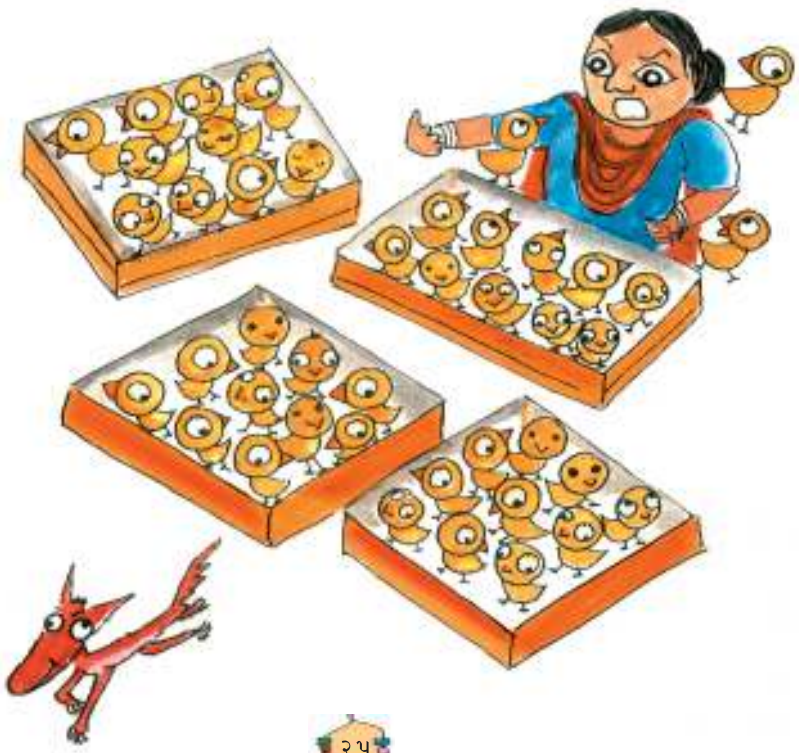

સાંજે તેણે બધા પીલું ફરીથી ગણ્યાં.

- ૧૦ પીલુંની એક એવી _____ ટોપલી છે.
- તેમાં કુલ _____ + ૩ = _____ પીલું છે.
- ૫૪ - _____ = _____ પીલું શિયાળ ખાઇ ગયું.

## આ કેટલાં છે ?

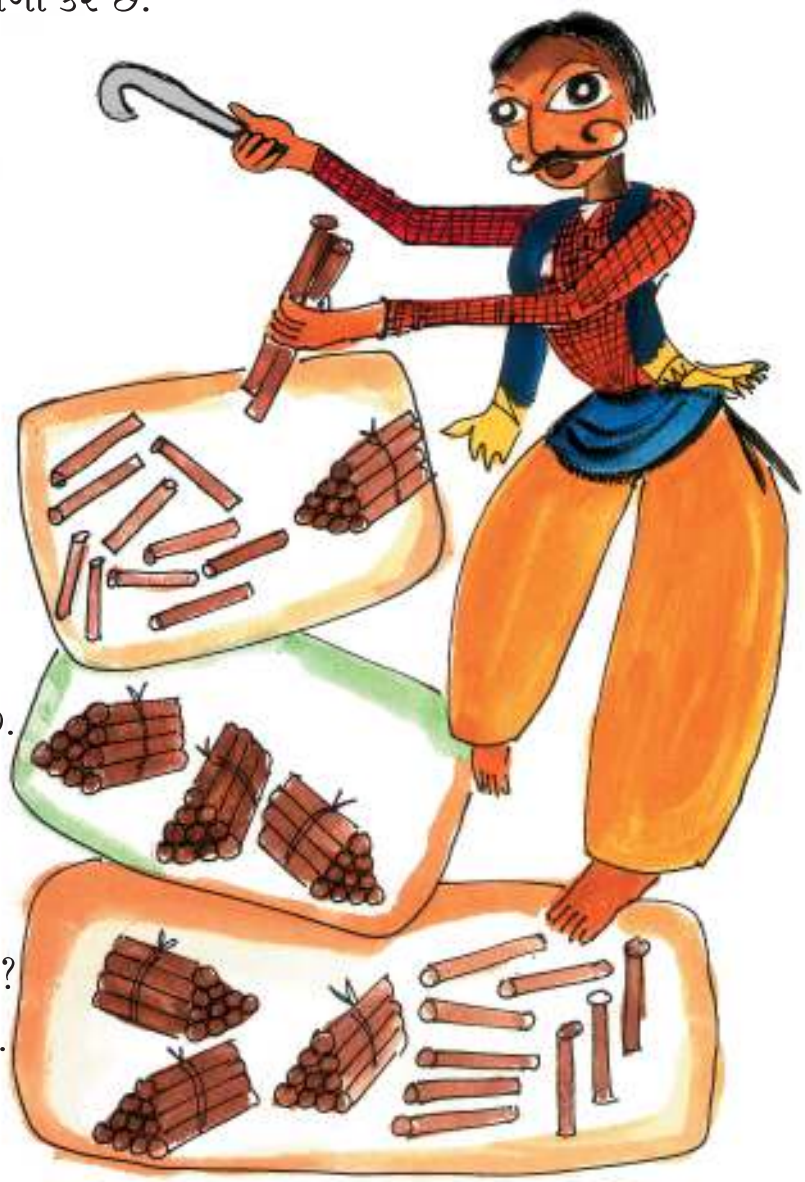

ભાનુ જંગલમાંથી લાકડીઓ ભેગી કરે છે.
તે તેને બજારમાં વેચે છે.

તે ૧૦ લાકડીનો ઉપયોગ કરીને
૧ ભારી બનાવે છે.

૩ ભારીમાં _____ લાકડી છે.

✤ હવે, આ કુલ કેટલી લાકડીઓ છે?
બધી થઈને _____ લાકડી છે.

૪ ભારીમાં _____ લાકડી થાય.

આ મહાવરો કરાવતાં પહેલાં ભૌતિક વસ્તુઓ જેવી કે, લાકડીઓ અથવા મણકાઓના દસ ના જૂથ દર્શાવવાનું કહો. વિદ્યાર્થીઓને આ મૂર્ત વસ્તુને લેખિત સંખ્યાના સંકેત સ્વરૂપ સાથે જોડવા મદદ કરો.

માલતીના ઘરે લગ્ન છે.

તે ફૂલોના હાર બનાવી રહી છે.

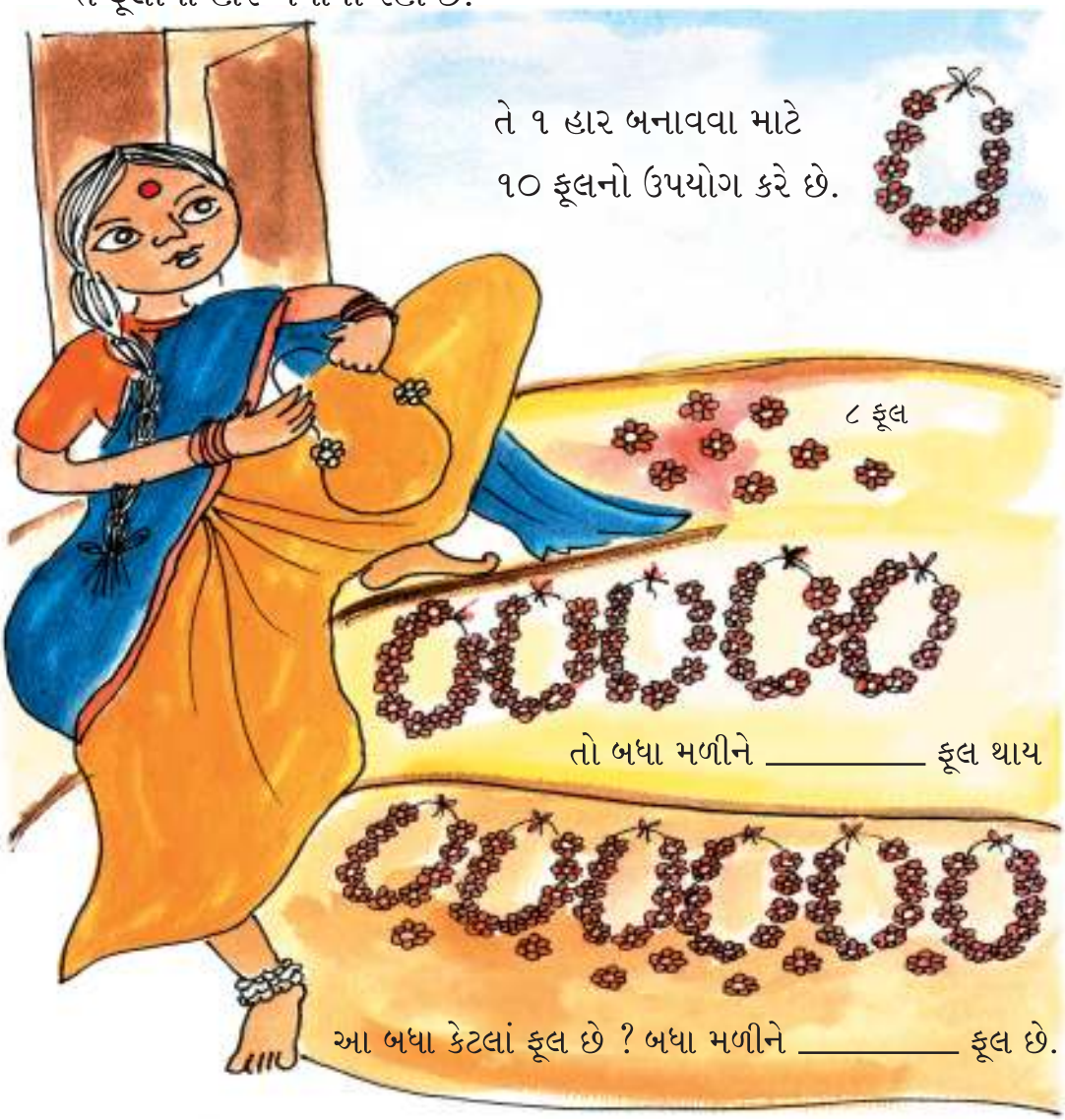


✤ ૨૧ ફૂલમાંથી ૧૦ ફૂલની એક એવી કેટલી માળાઓ તમે બનાવી શકશો ? નીચે આપેલી ખાલી જગ્યામાં તે દોરો.