2

ایک سے نو تک کے اعداد

اتنے ہی جتنے کہ

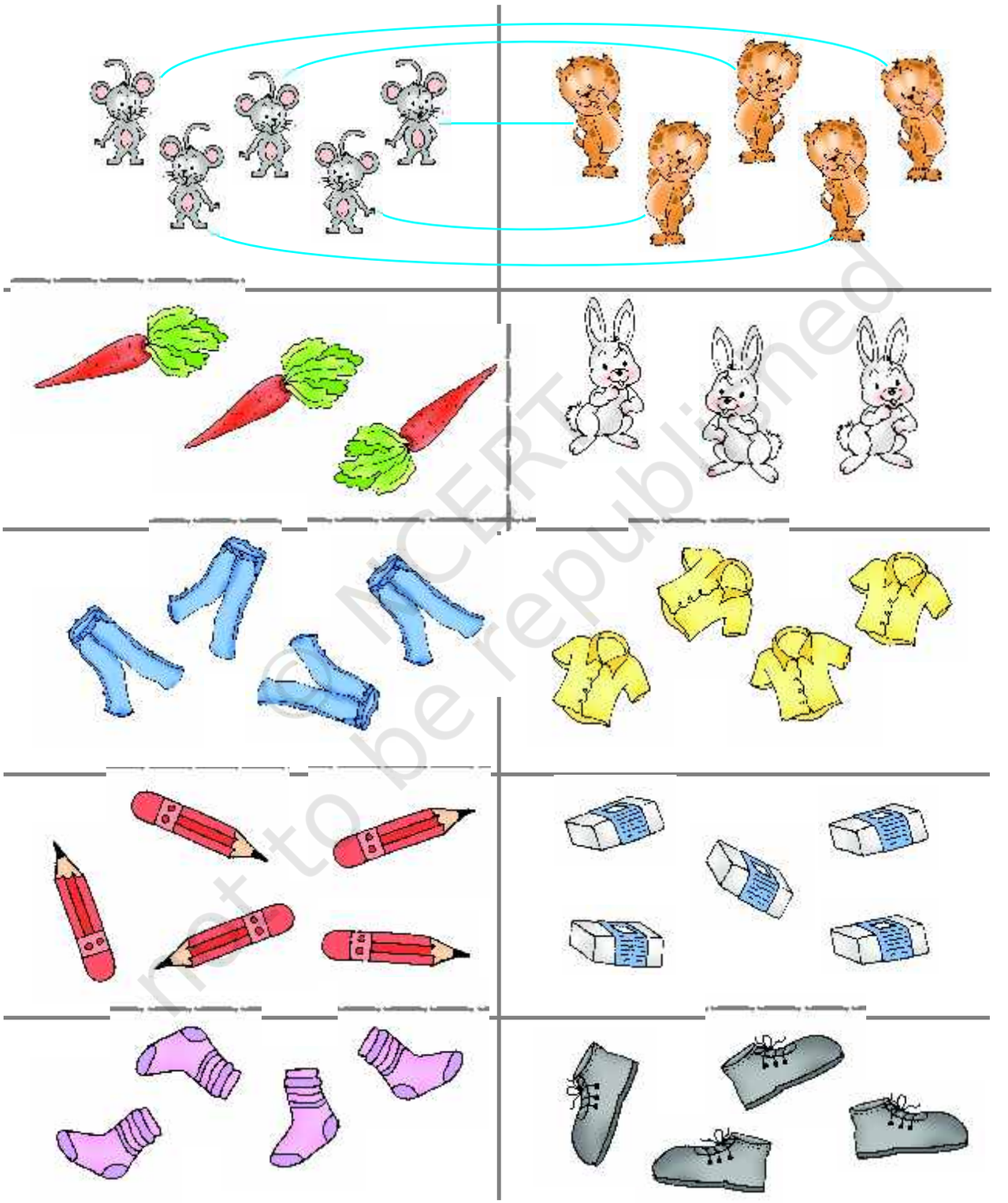

© NCERT not to be republished

گنتی گننا

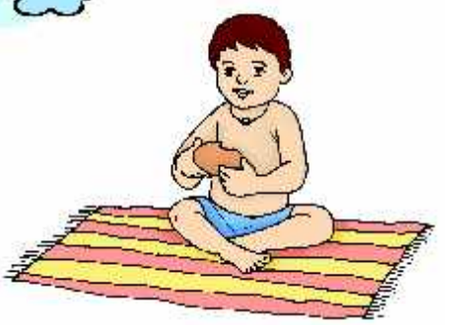

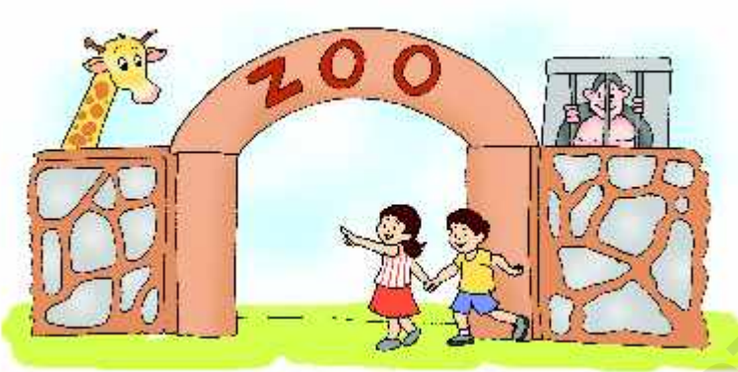

ایک ایک ایک
ایک چھوٹا بچہ
کھا رہا ہے کیک۔

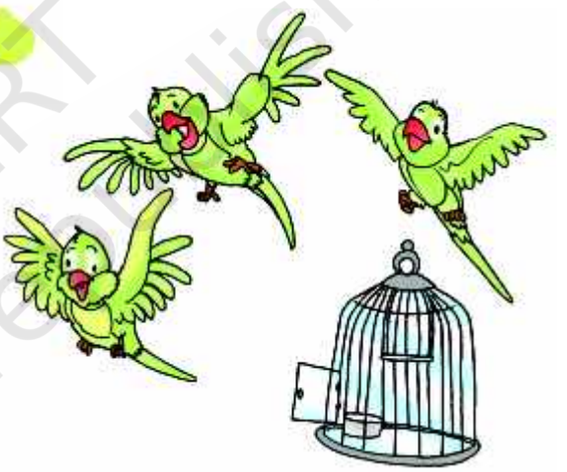

دو دو دو
چھوٹے بچے دو
پہنچے چڑیا گھر کو۔

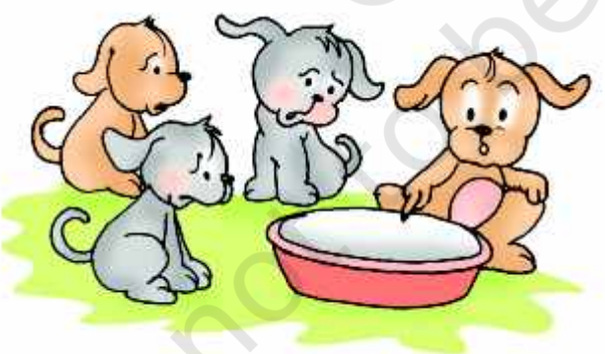

تین تین تین
ننھے طوطے تین
اڑ گئے چین۔

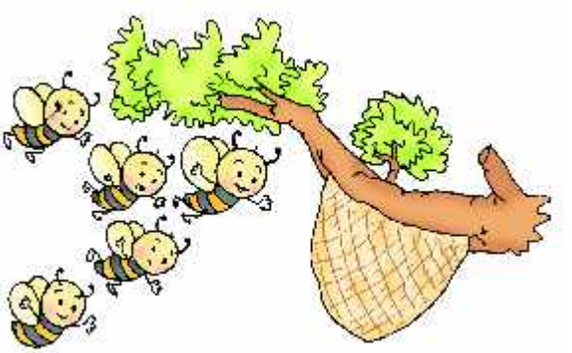

چار چار چار
چھوٹے پلے چار
ہیں کھانے کو تیار۔

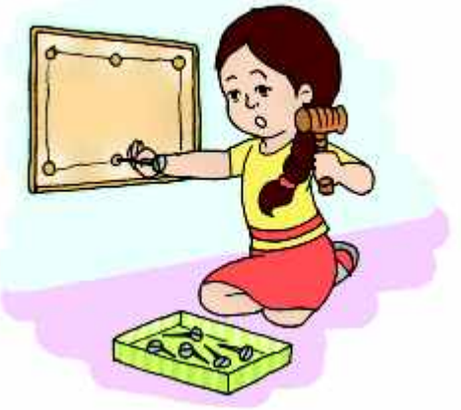

پانچ پانچ پانچ
شہد کی مکھیاں پانچ
چھتے کے پاس رہی ہیں ناچ۔

© NCERT not to be republished

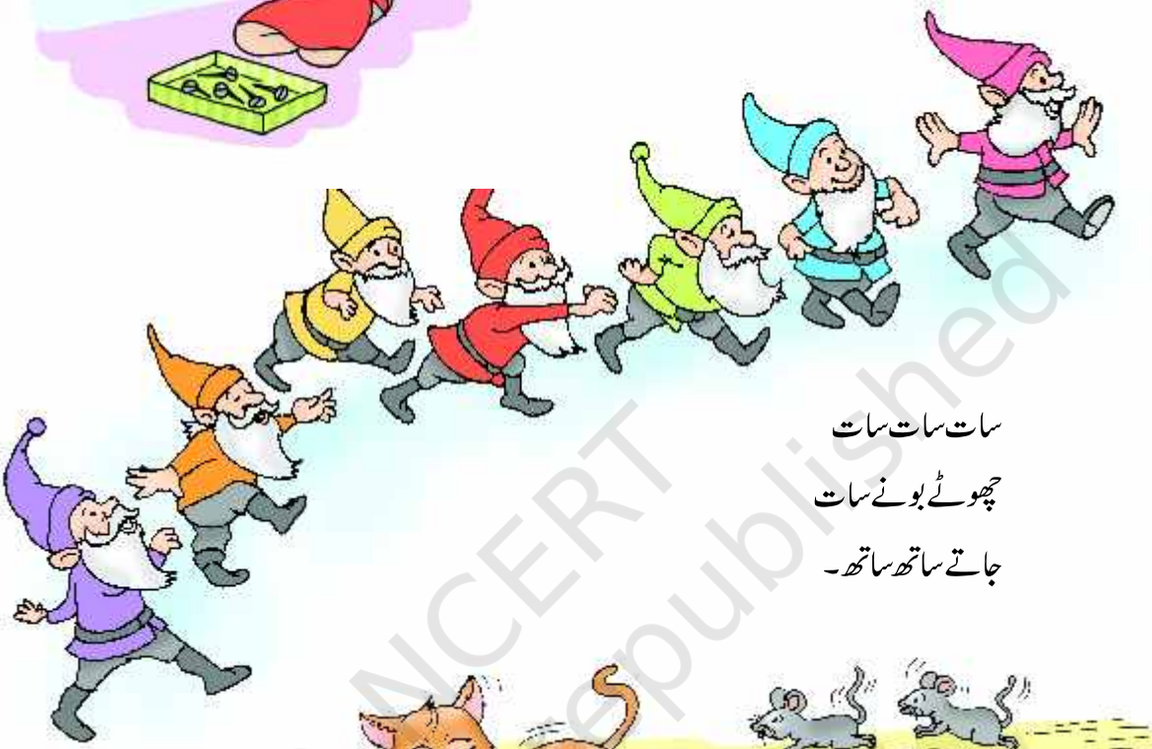

چھ چھ چھ
سنیتا کے پاس چھ
ٹھوک رہی ہے ٹھک ٹھک۔

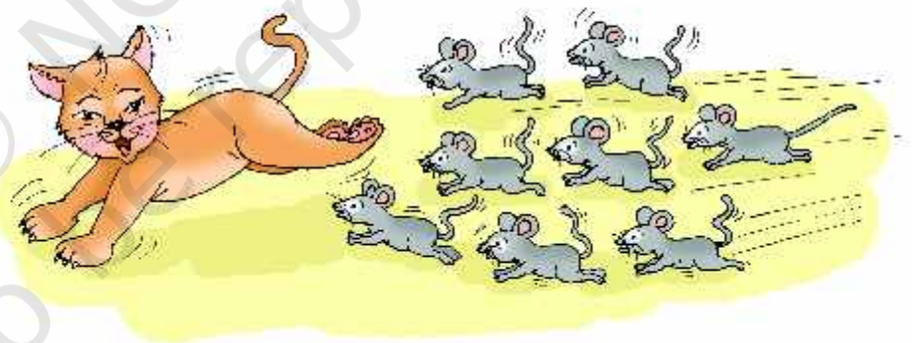

سات سات سات
چھوٹے بونے سات
جاتے ساتھ ساتھ۔

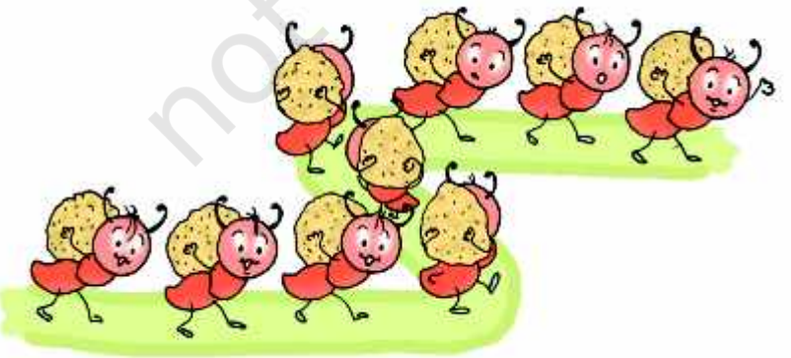

آٹھ آٹھ آٹھ
موٹے چوہے آٹھ
بھگائیں بلی ساتھ ساتھ۔

نو نو نو
لال چیونٹیاں نو
کھانا رہی ہیں ڈھو۔

© NCERT not to be republished

کم یا زیادہ

زیادہ پر صحیح کا نشان (✓) لگائیے۔

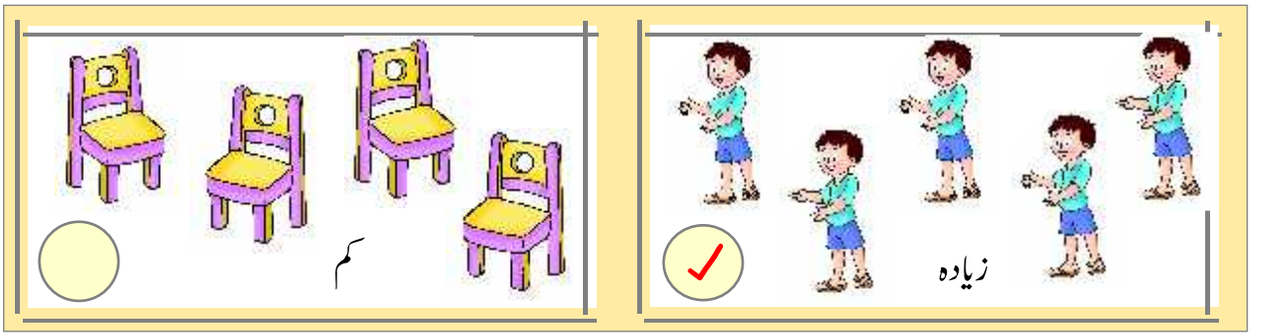

کم پر صحیح کا نشان (✓) لگائیے۔

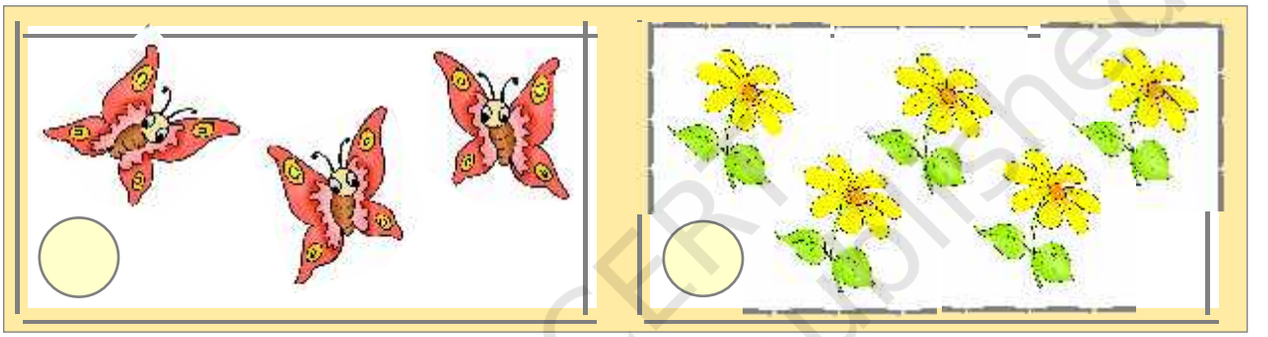

زیادہ پر صحیح کا نشان (✓) لگائیے۔

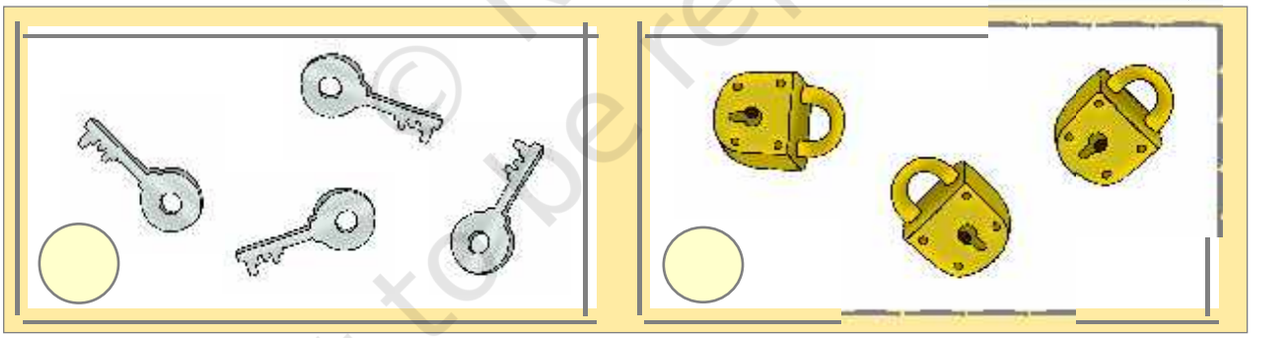

زیادہ پر صحیح کا نشان (✓) لگائیے۔

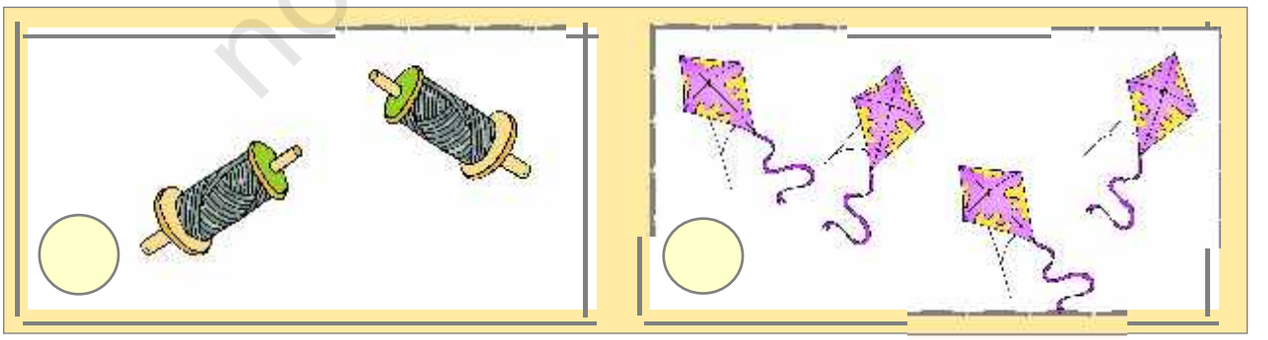

© NCERT not to be republished

گنئے اور ملائیے

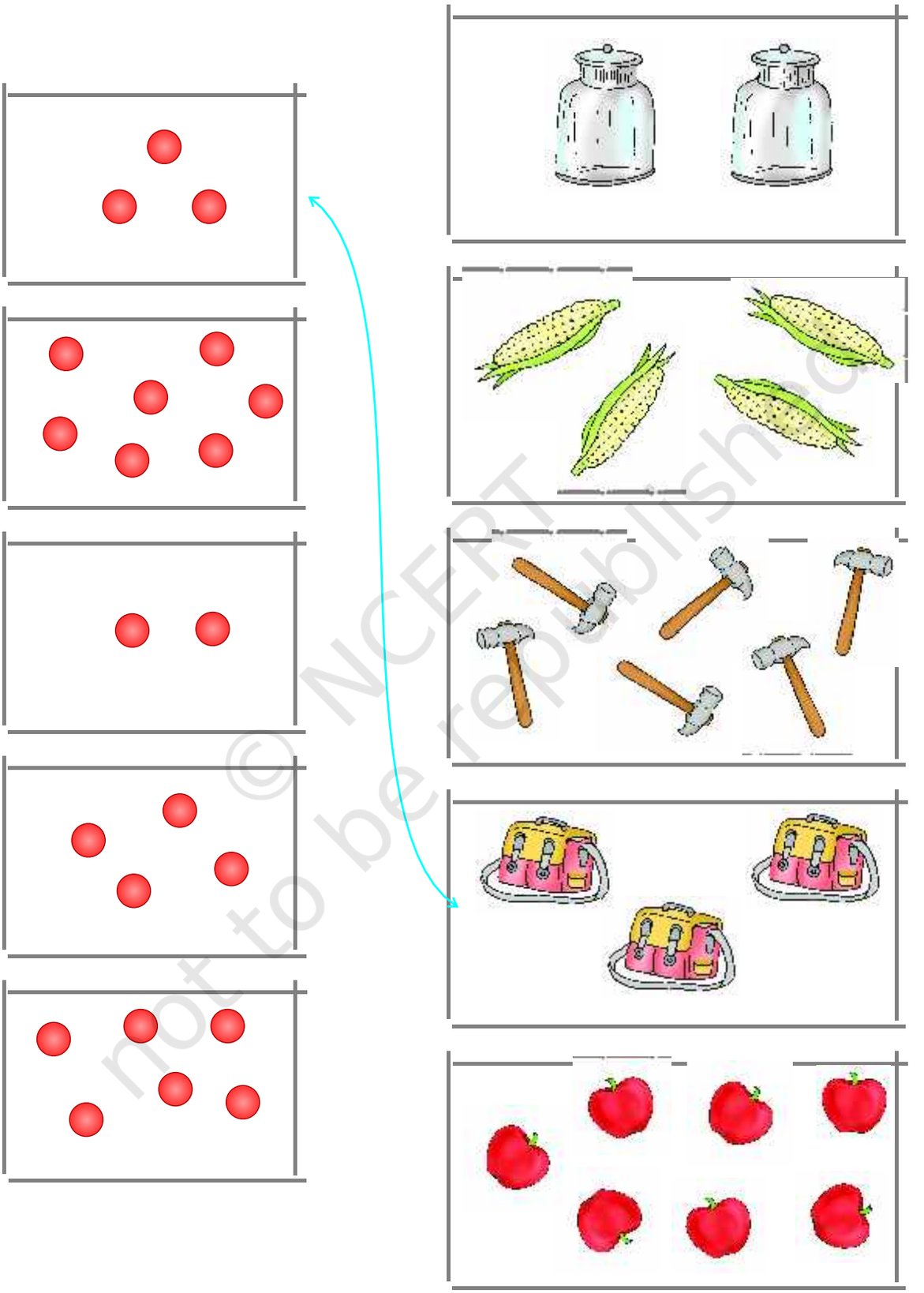

© NCERT not to be republished

گنئے اور ملائیے

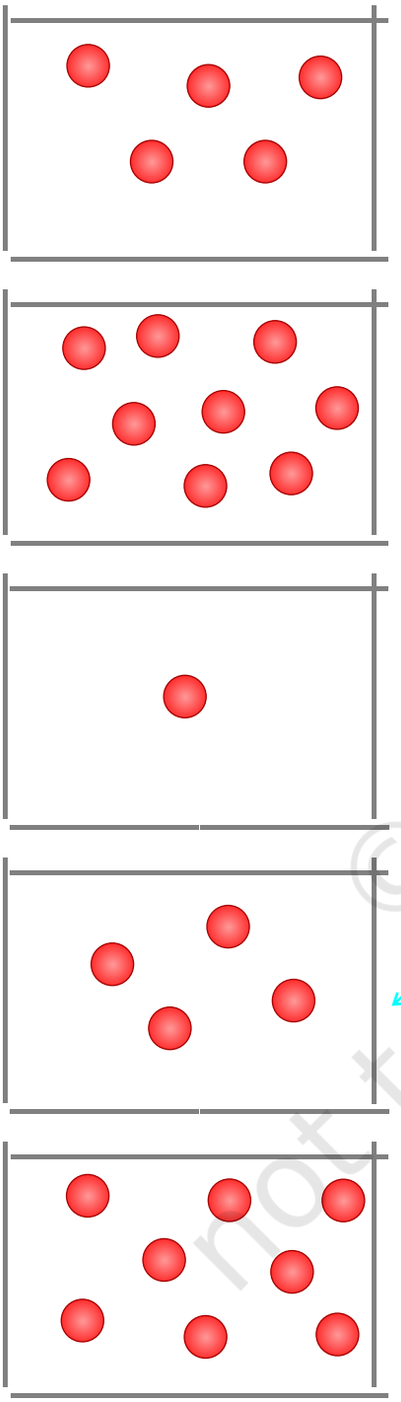

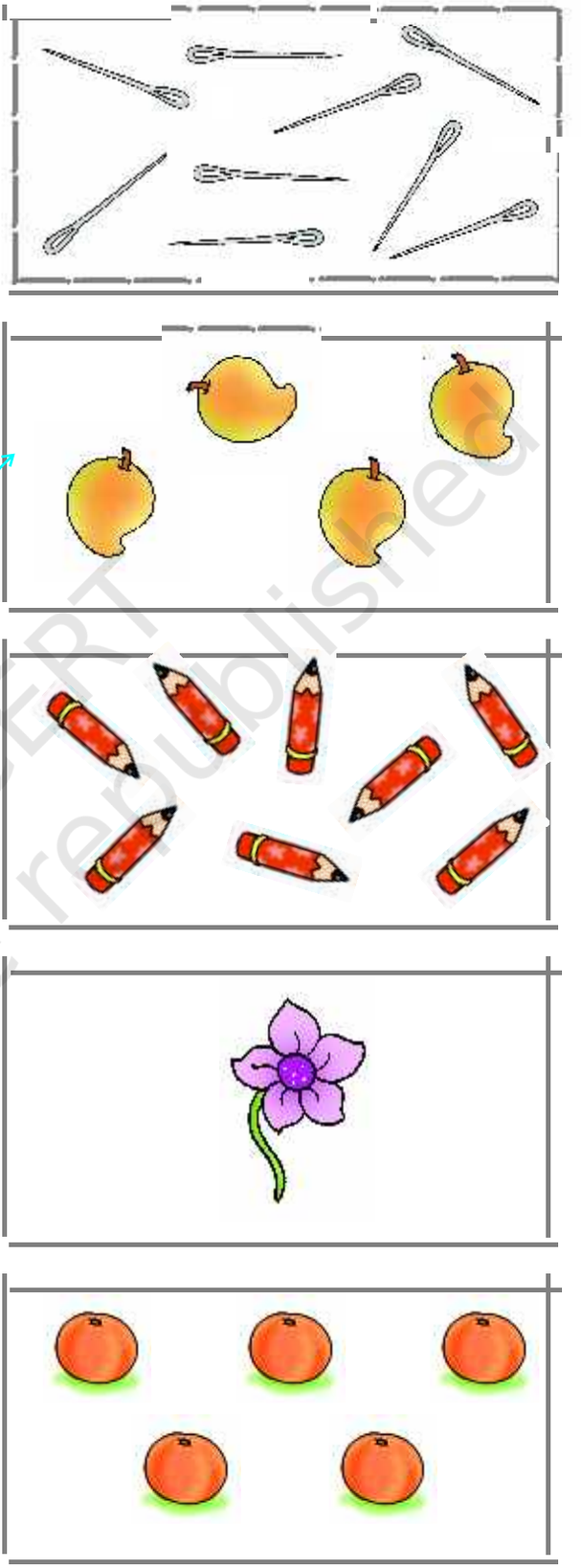

© NCERT not to be republished

گنئے اور ملائیے۔

4

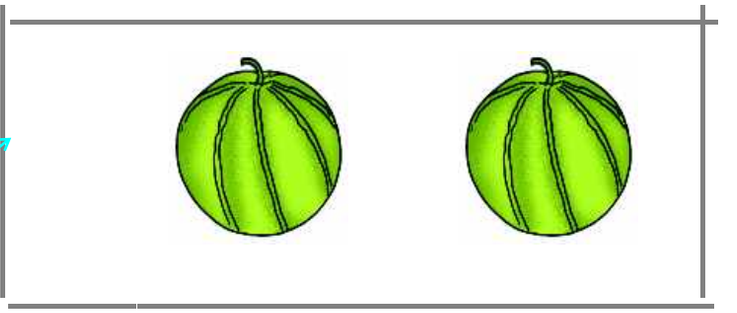

3

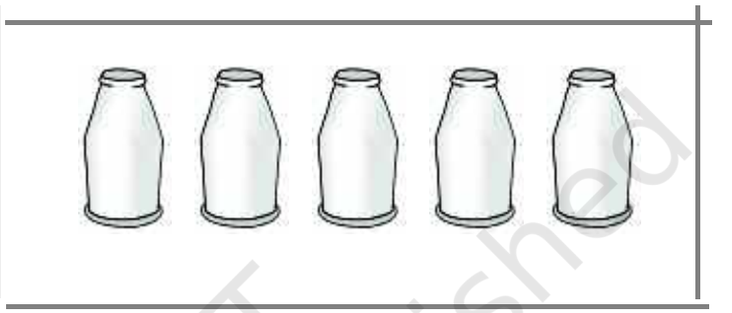

2

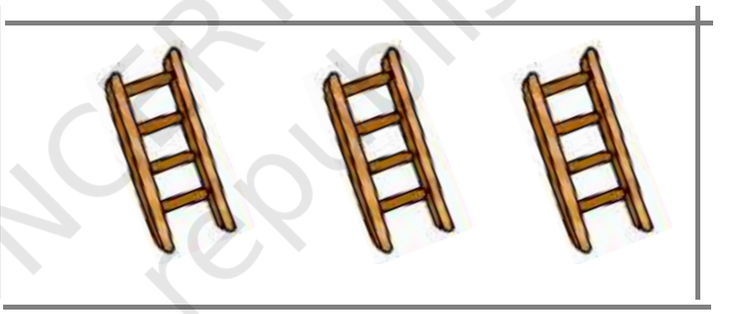

1

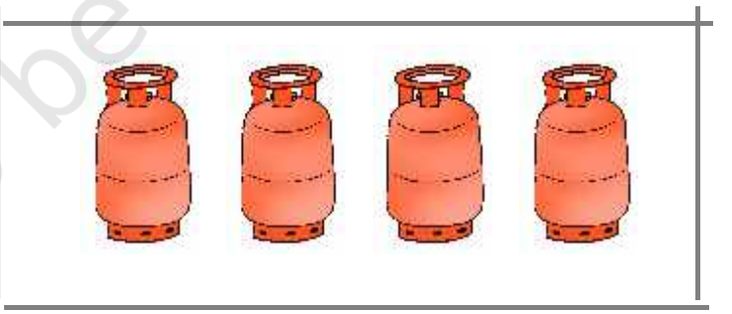

5

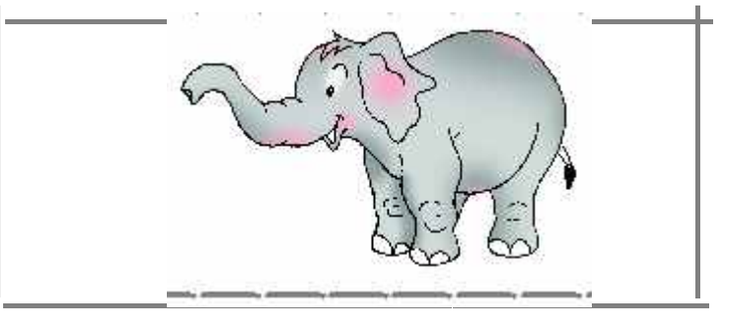

© NCERT not to be republished

گنئے اور ملائیے۔

6

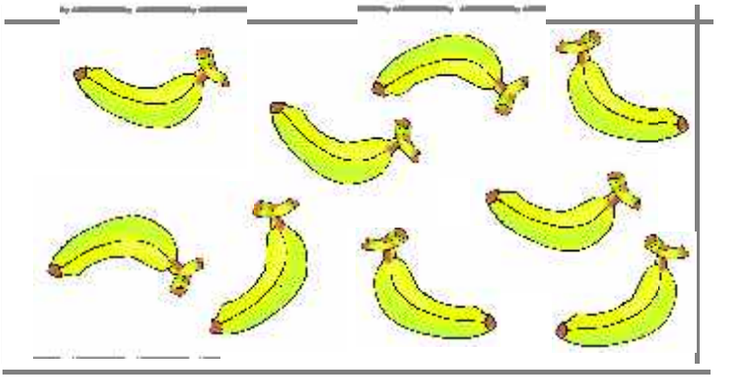

8

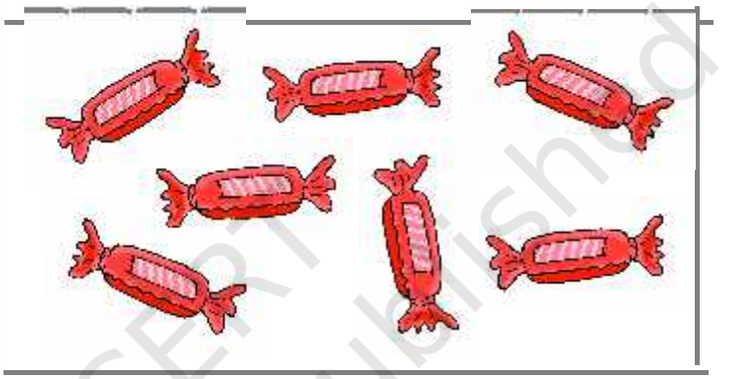

9

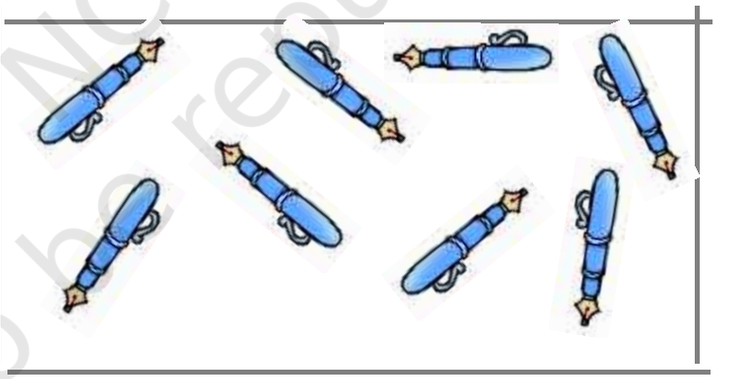

7

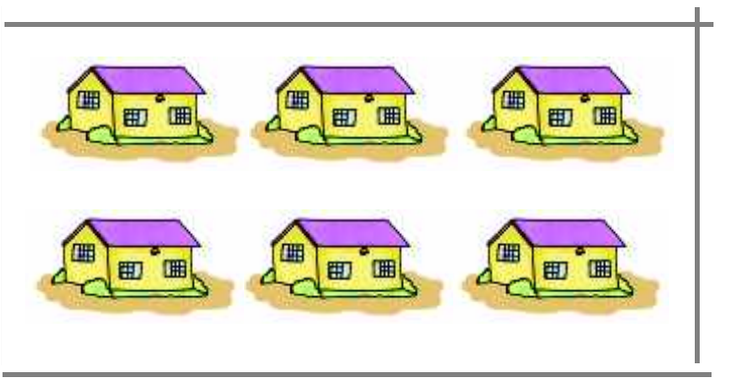

© NCERT not to be republished

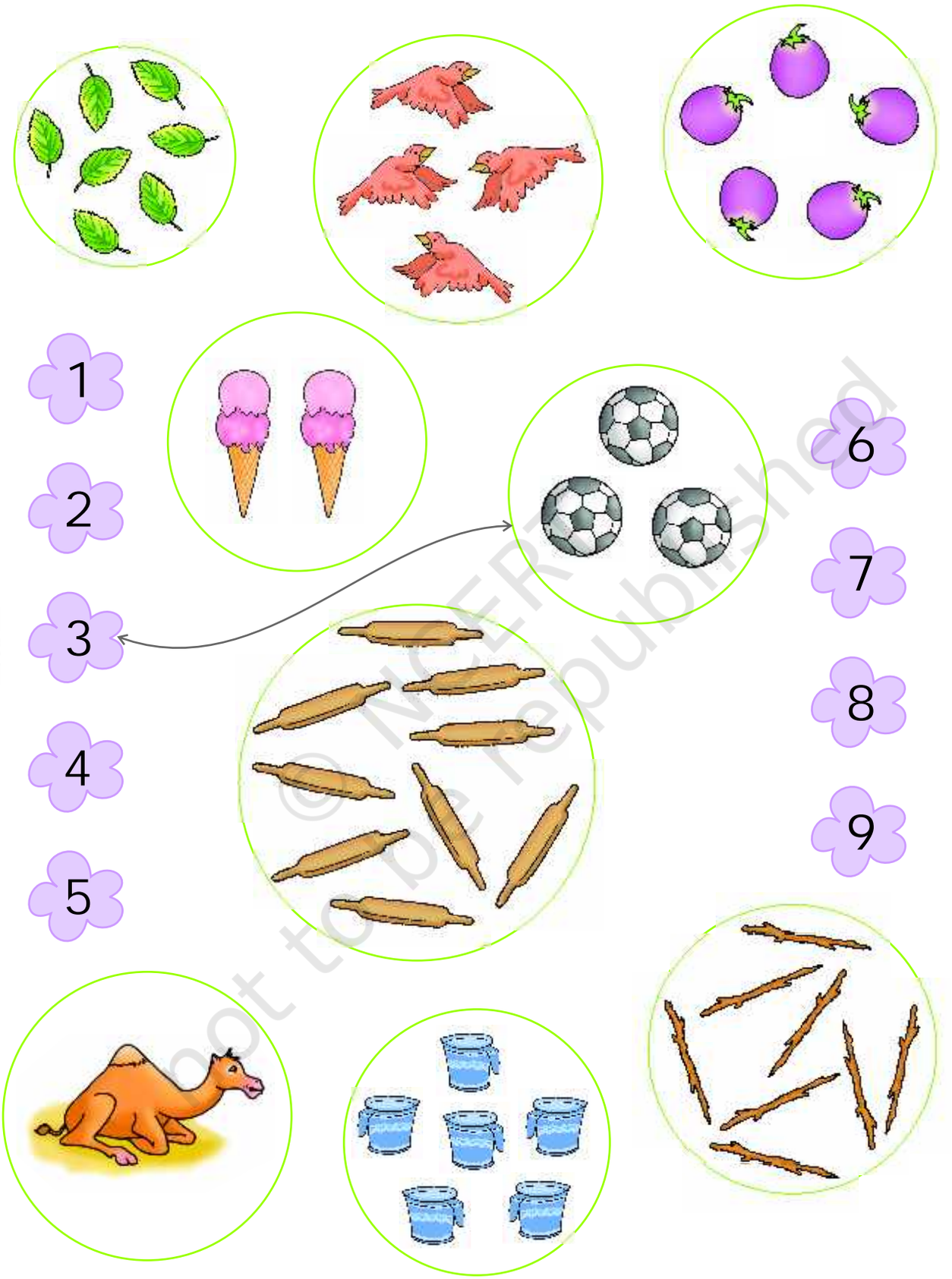

اعداد کو تصویروں سے ملائیے۔

© NCERT not to be republished

گروپ بنائیے

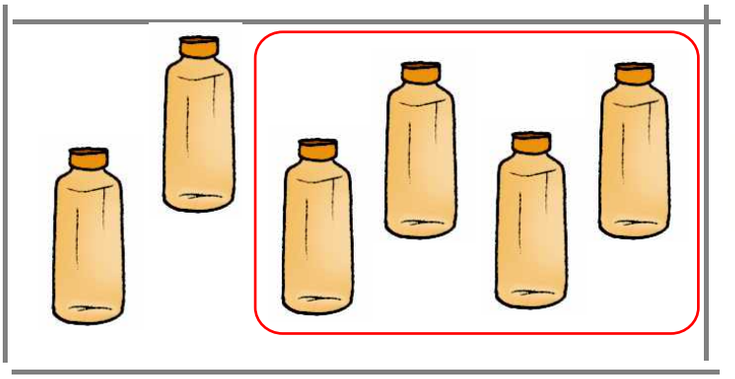

4 بوتلیں

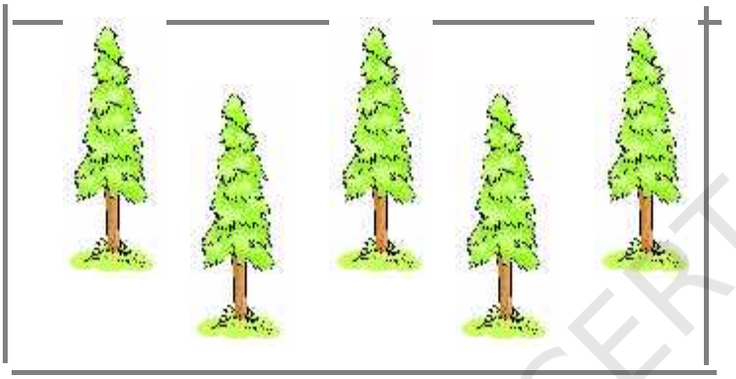

3 پیڑ

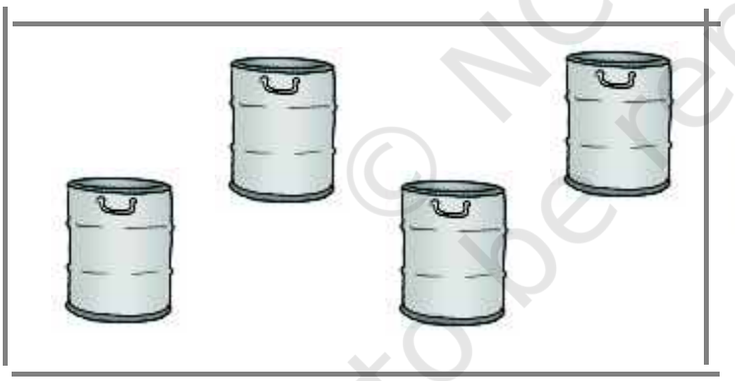

2 ڈرام

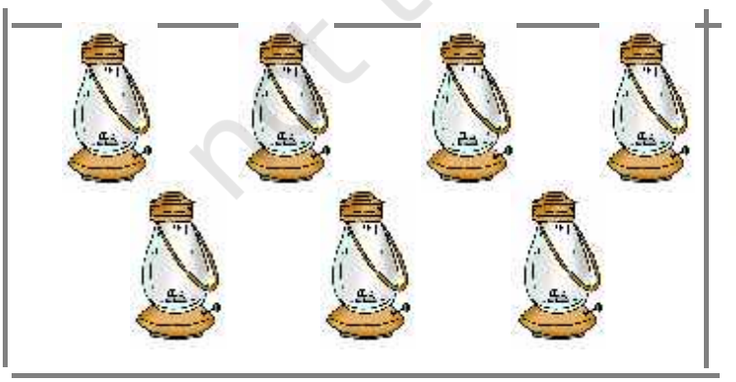

5 لالٹین

© NCERT not to be republished

گروپ بنائیے

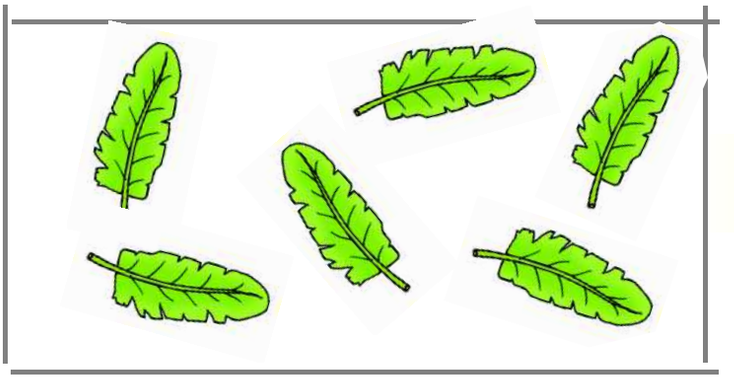

6 پتّیاں

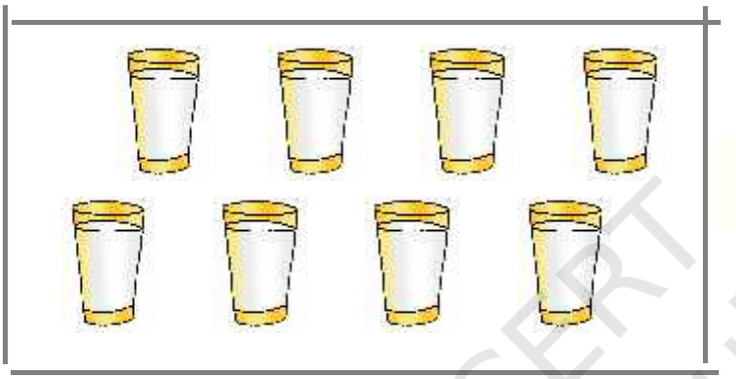

7 گلاس

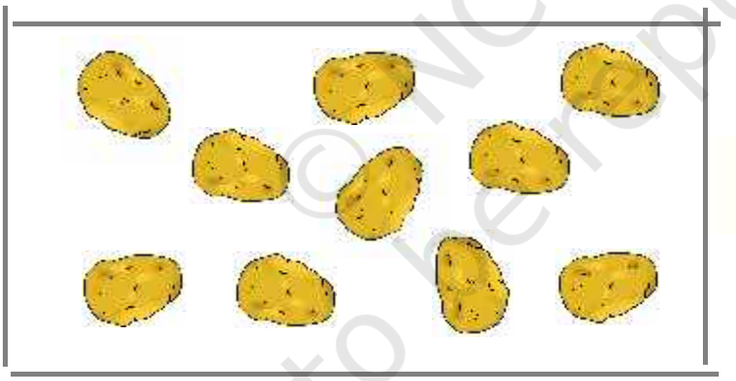

8 آلو

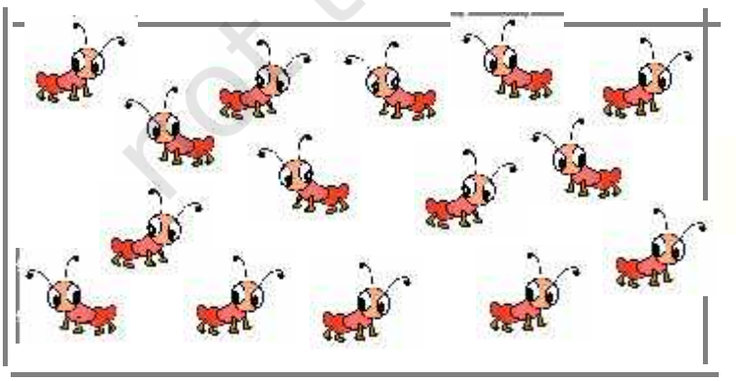

9 چینٹیاں

© NCERT not to be republished

4 پھولوں میں رنگ بھریئے

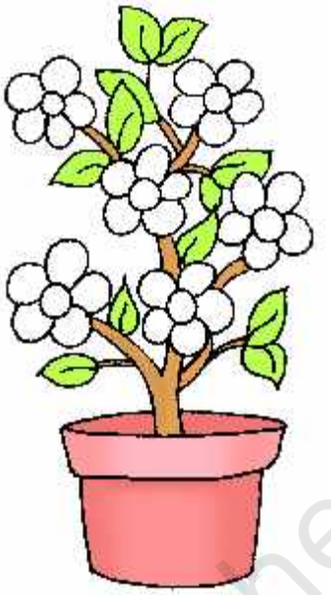

5 غباروں میں رنگ بھریئے

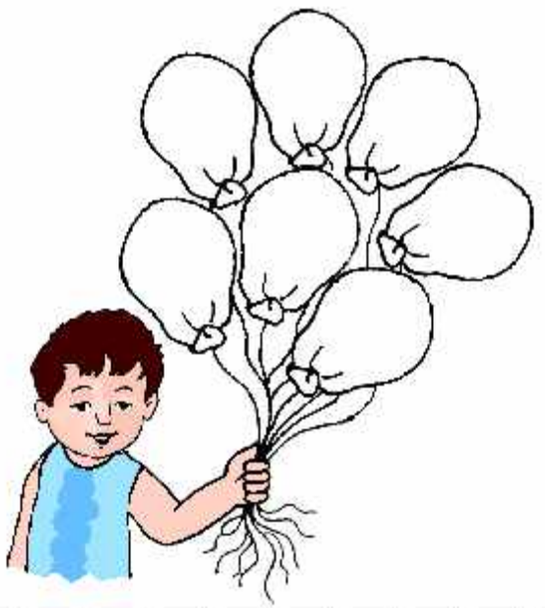

2 پیڑوں میں رنگ بھریئے

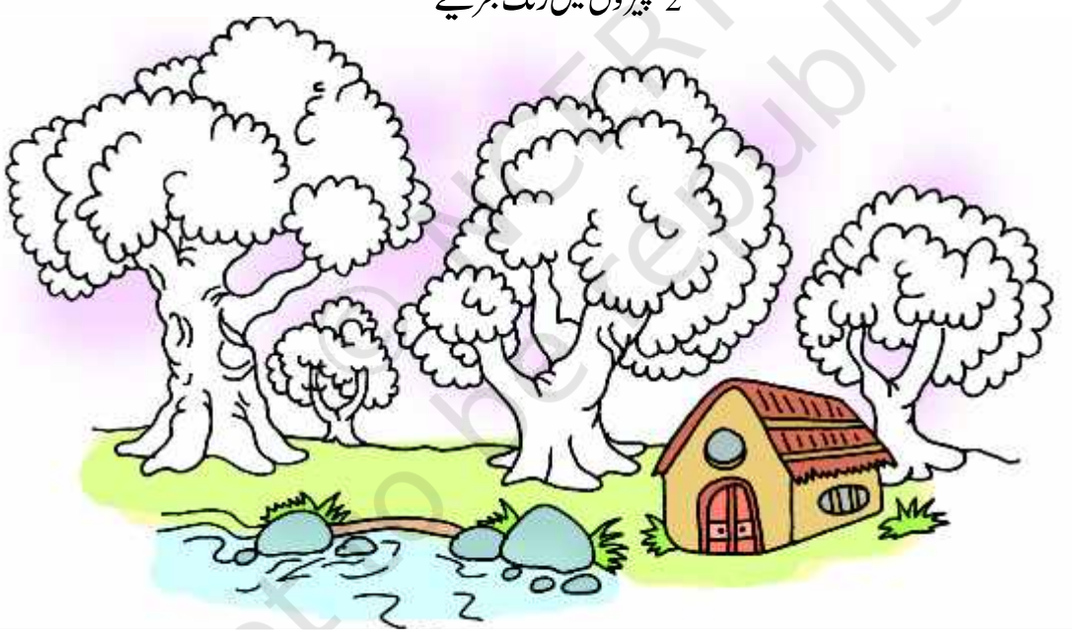

3 کشتیوں میں رنگ بھریئے

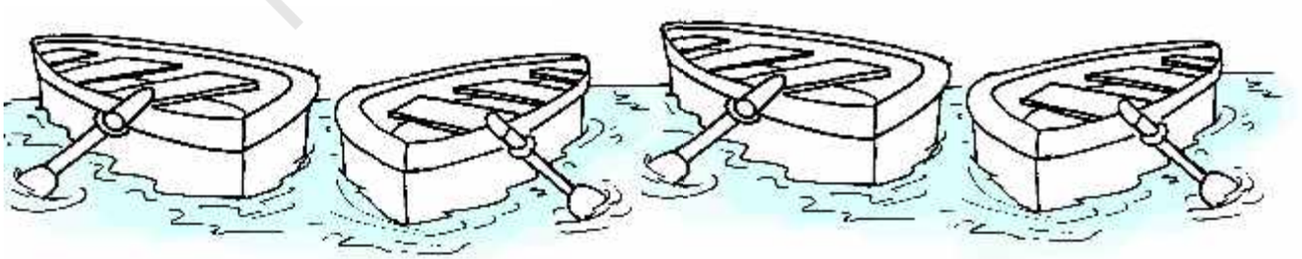

© NCERT not to be republished

6 چڑیوں میں رنگ بھریئے

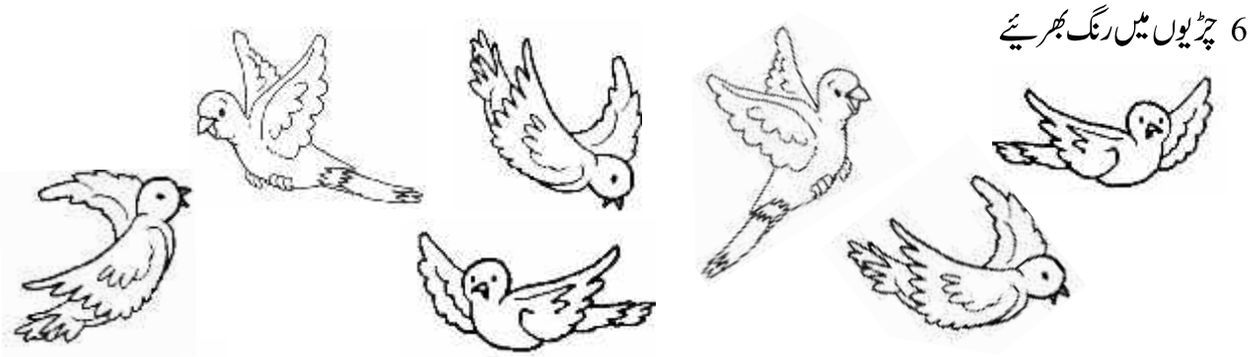

9 آموں میں رنگ بھریئے

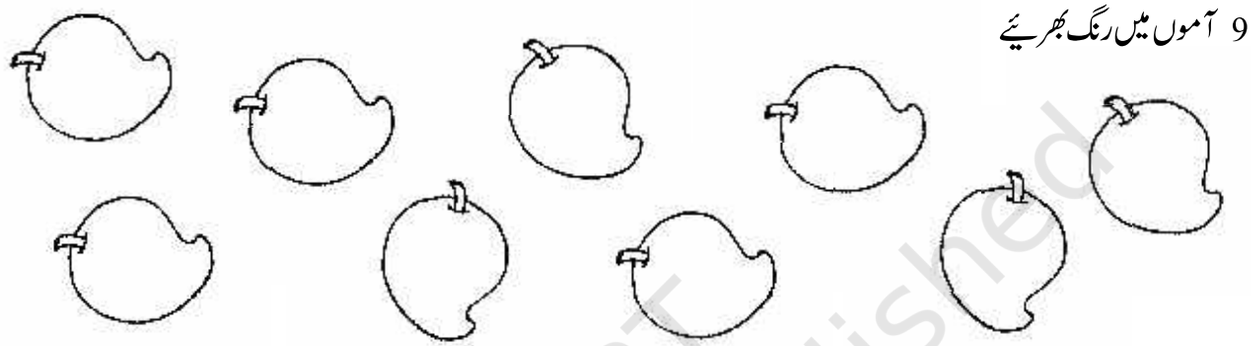

1 ہاتھی میں رنگ بھریئے

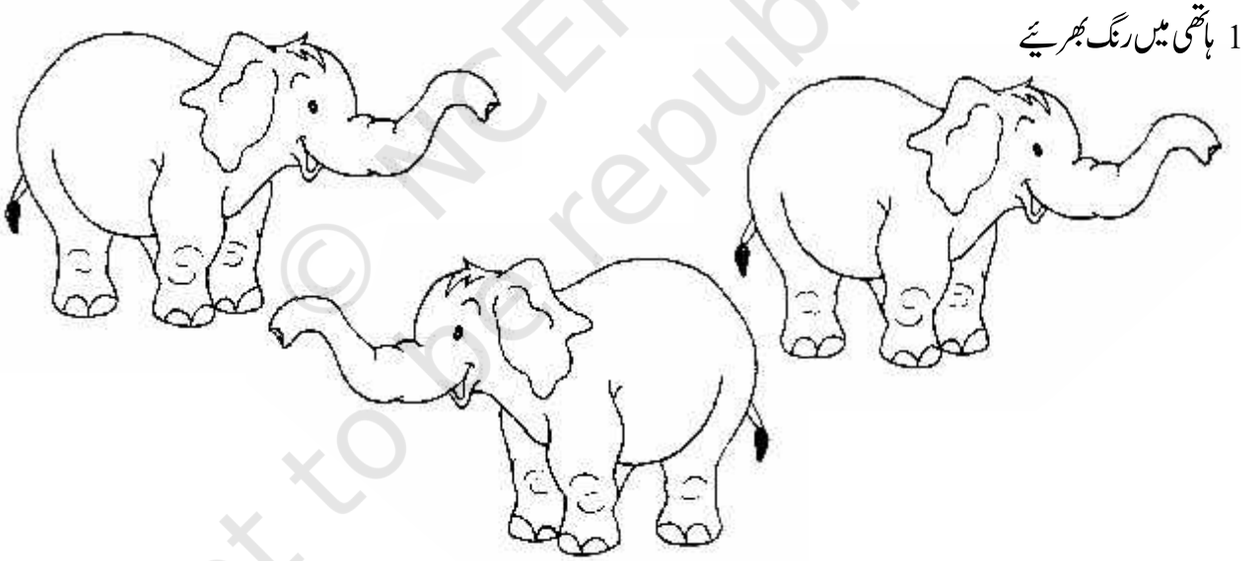

7 اینٹوں میں رنگ بھریئے

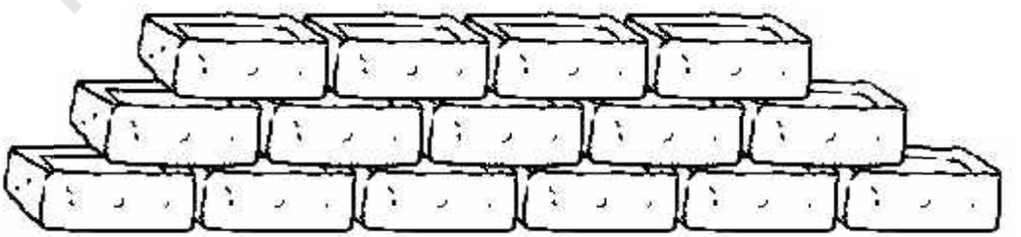

© NCERT not to be republished

ایک

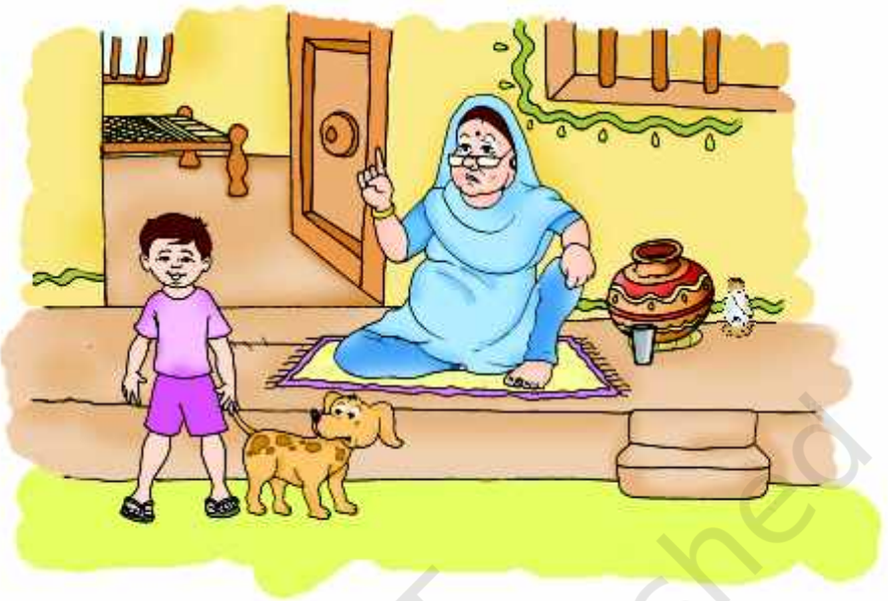

ایک

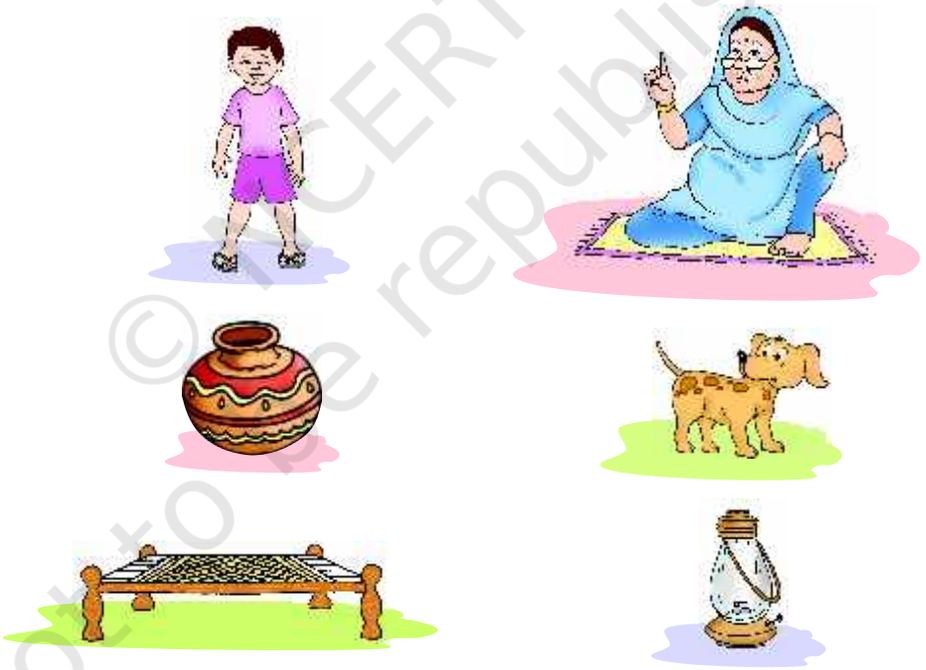

© NCERT not to be republished

2

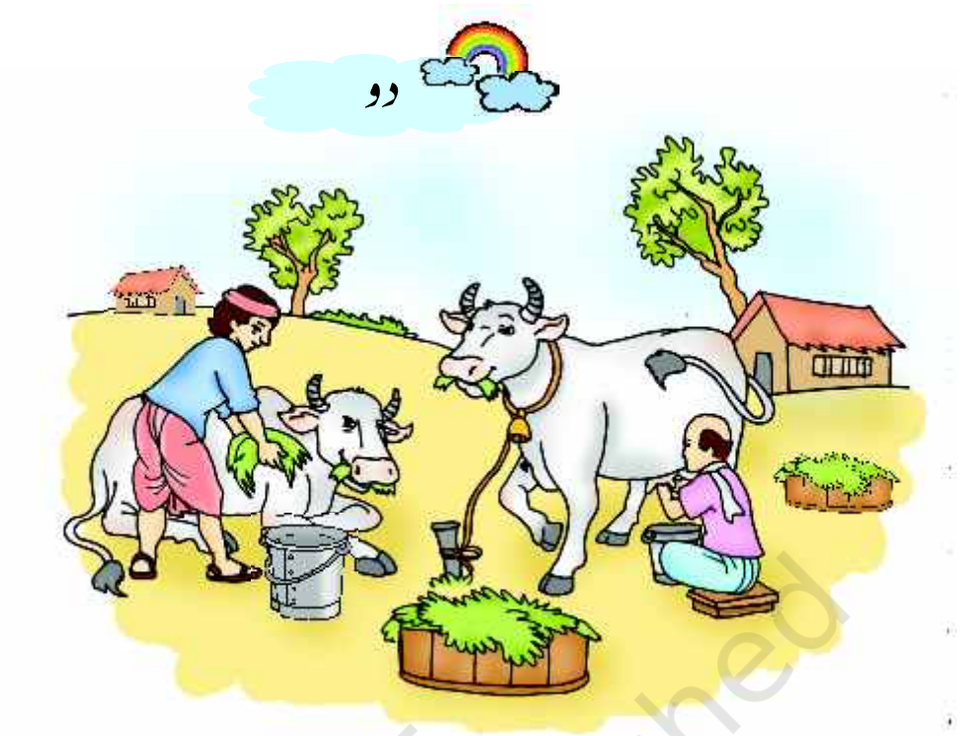

دو

2

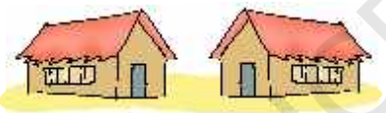

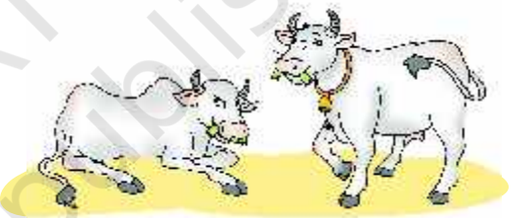

2

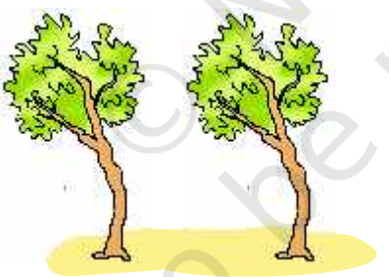

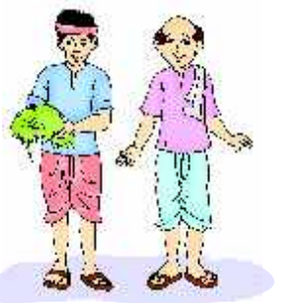

2

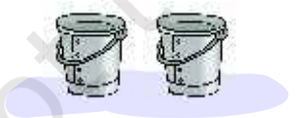

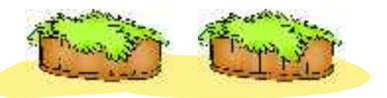

2

© NCERT not to be republished

تین

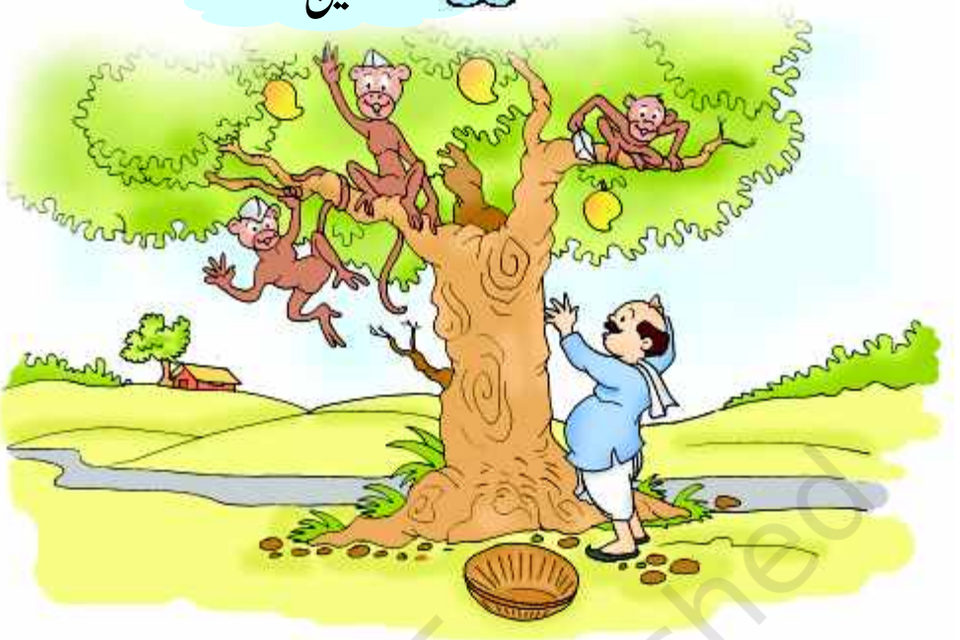

3

تین

3

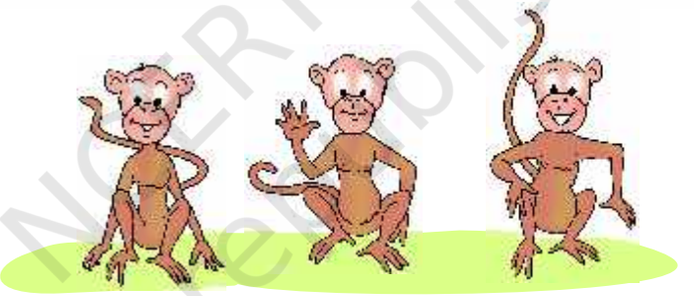

3

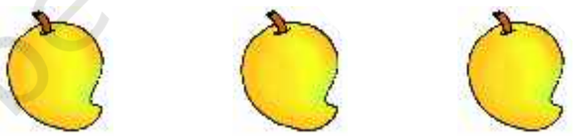

3

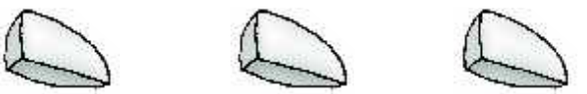

3

© NCERT not to be republished

4

چار

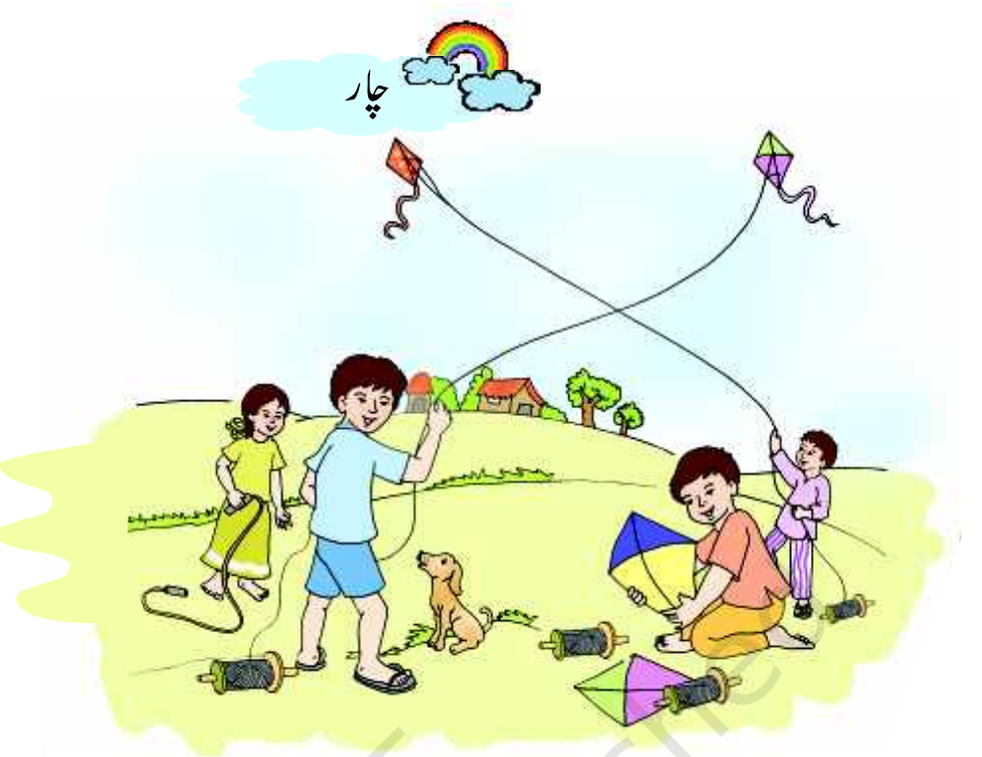

4

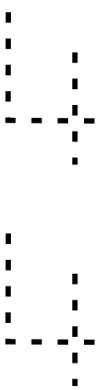

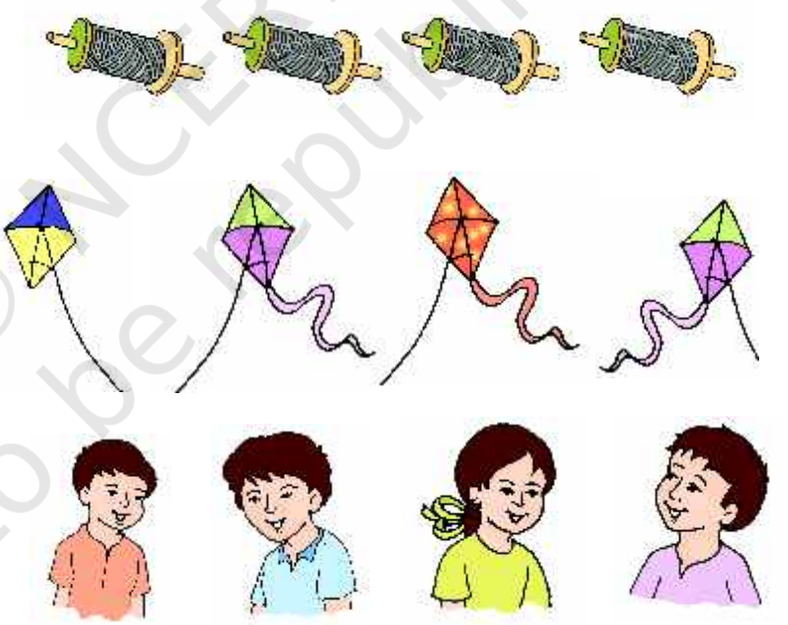

© NCERT not to be republished

5

پانچ

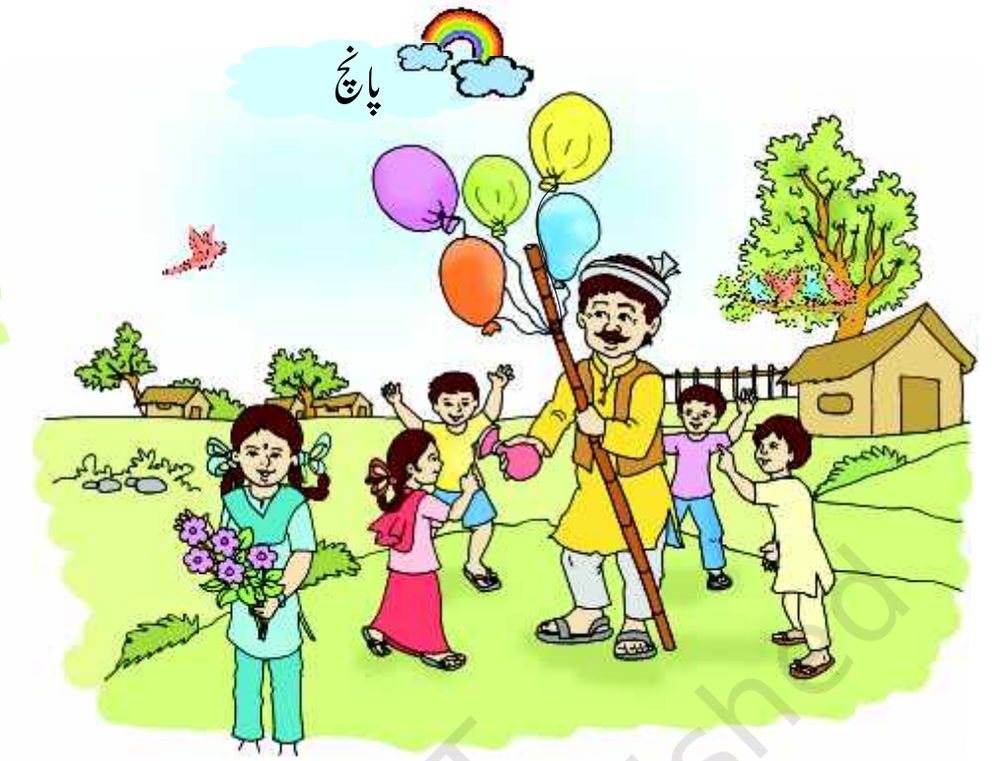

5

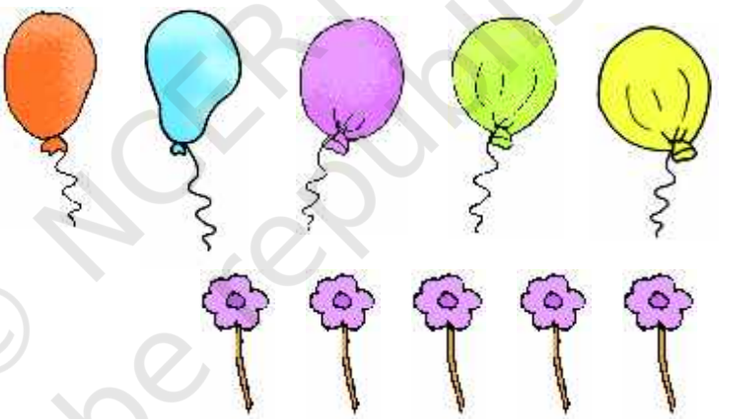

5

5

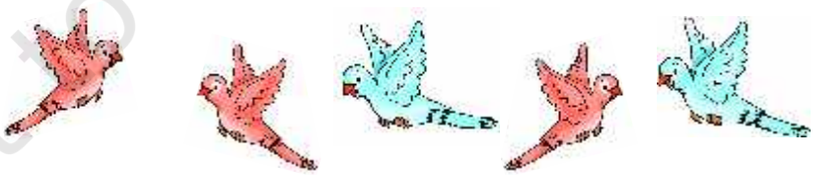

5						

© NCERT not to be republished

6

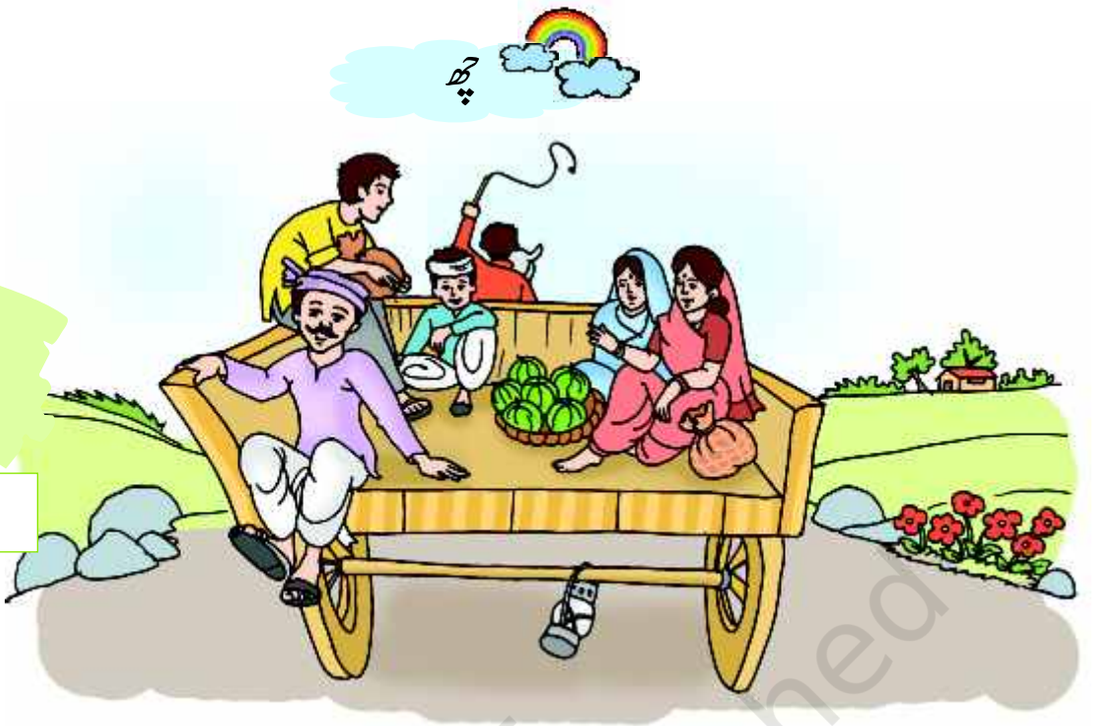

چھ

6

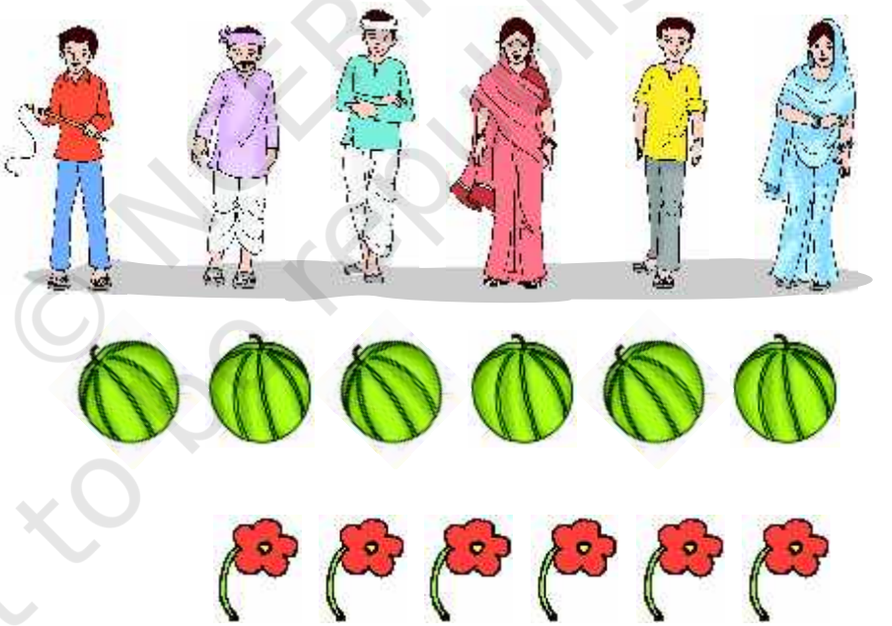

6

6

© NCERT not to be republished

سات

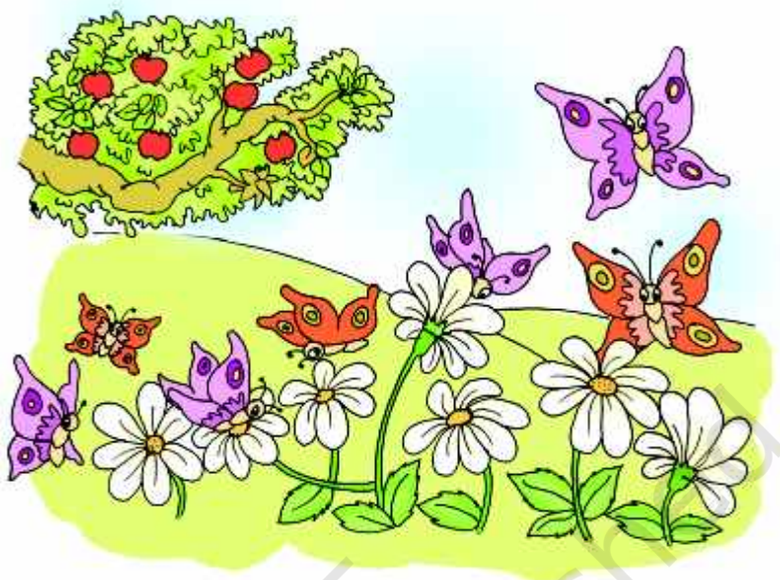

7

سات

7

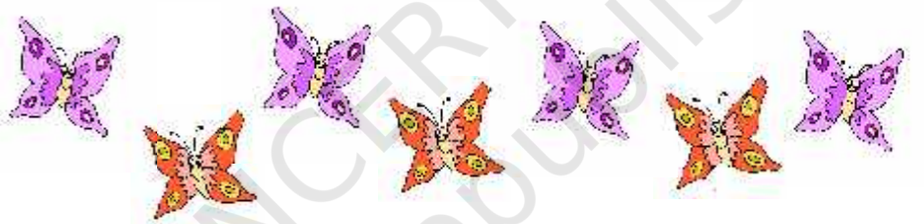

7

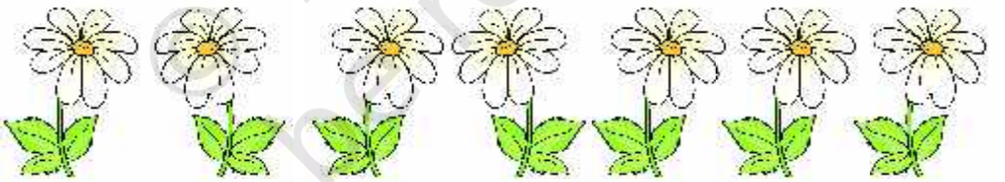

7

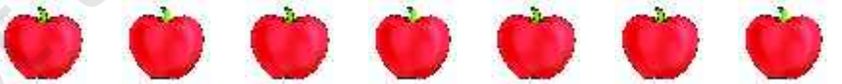

7

© NCERT not to be republished

8

آٹھ

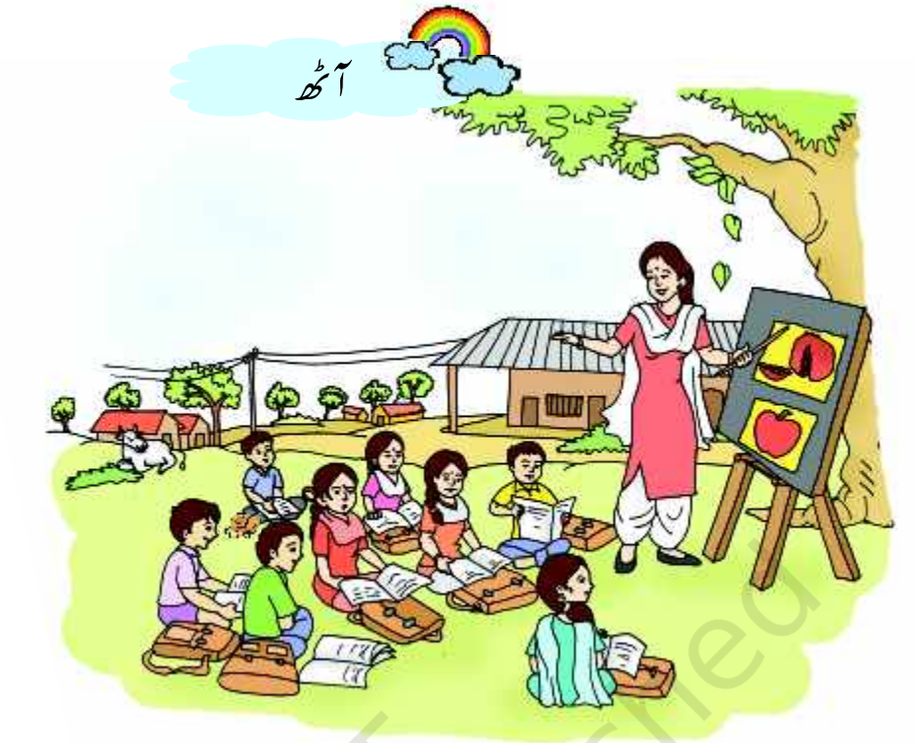

8

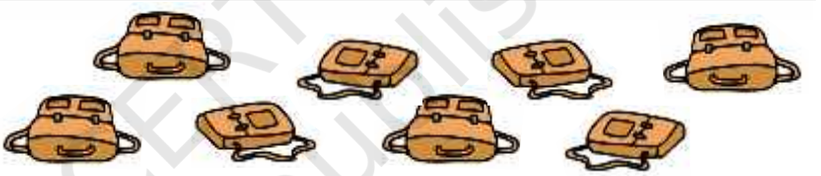

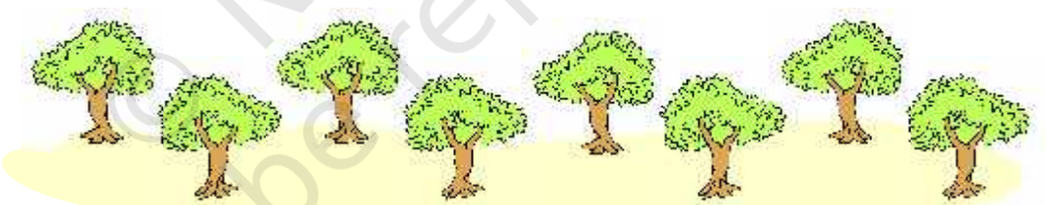

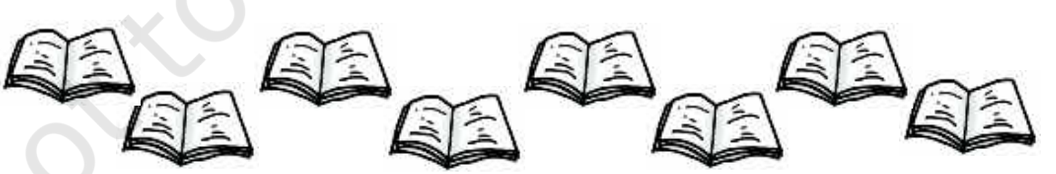

© NCERT not to be republished

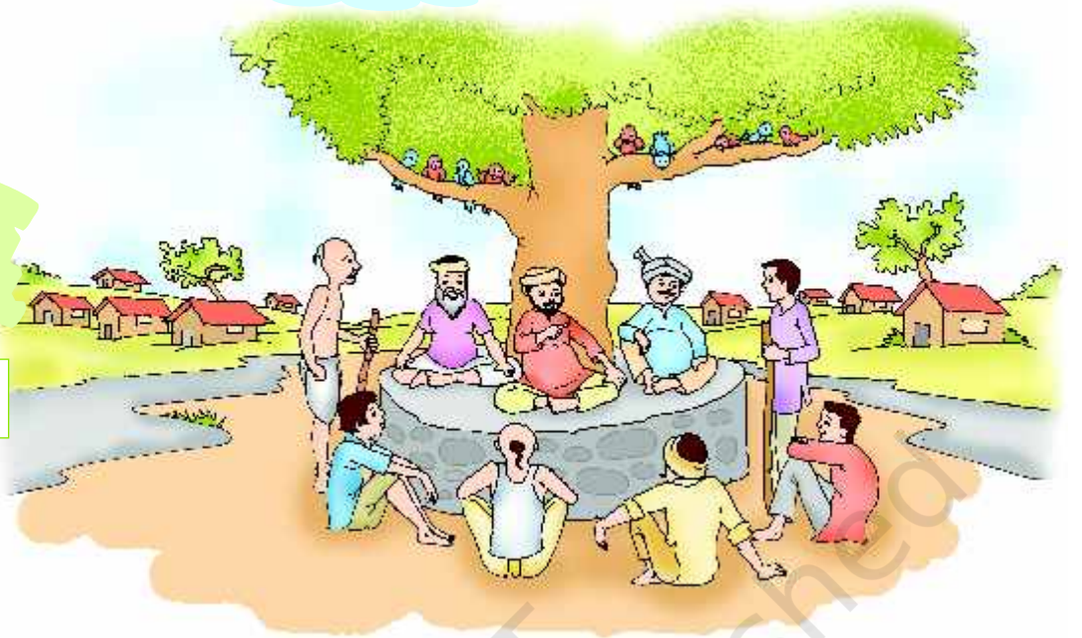

नौ

९

नौ

९

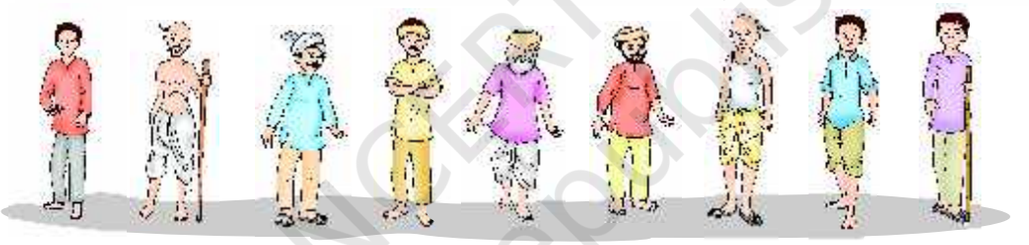

९

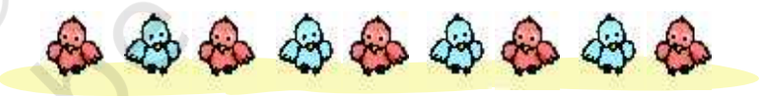

९

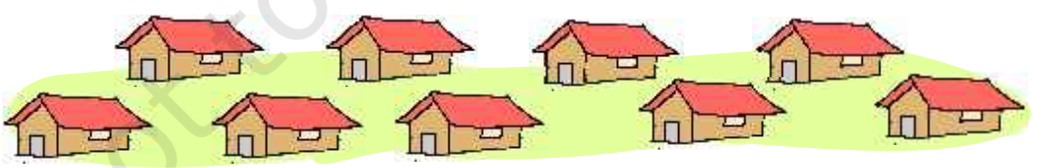

९

© NCERT not to be republished

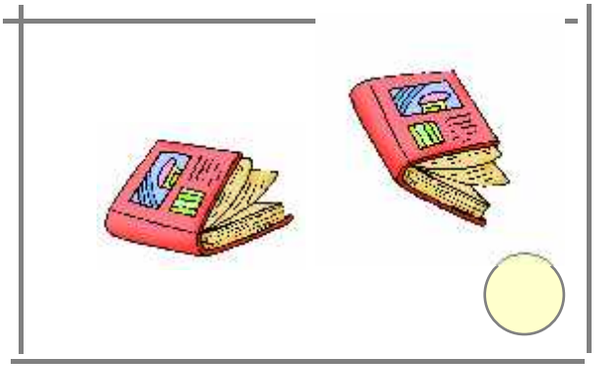

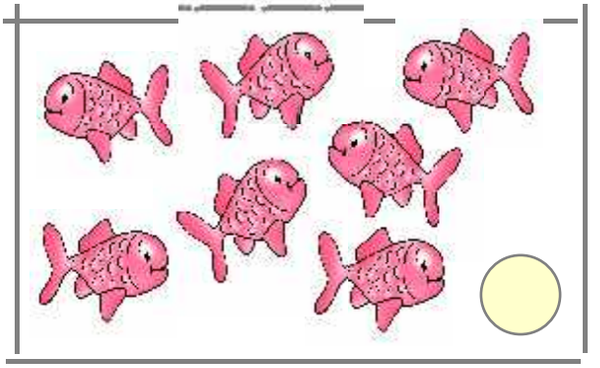

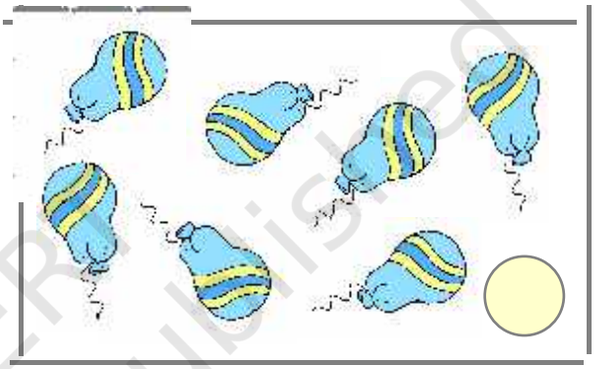

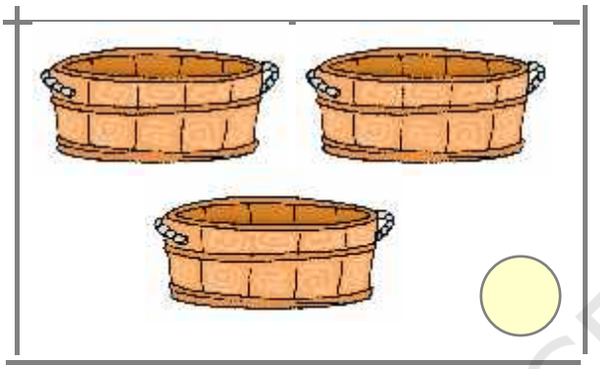

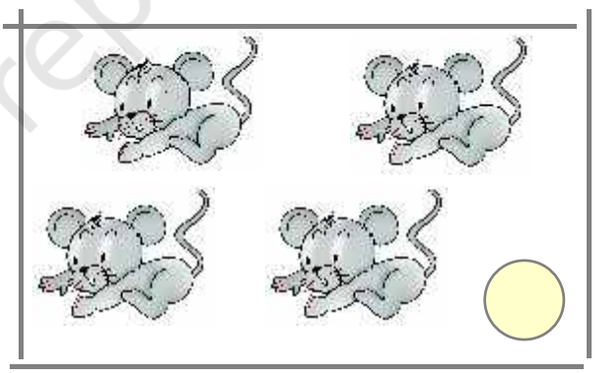

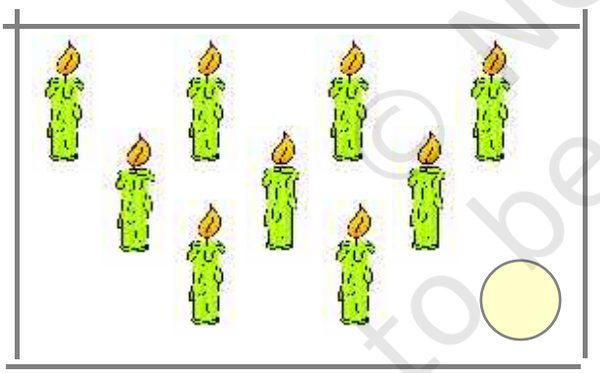

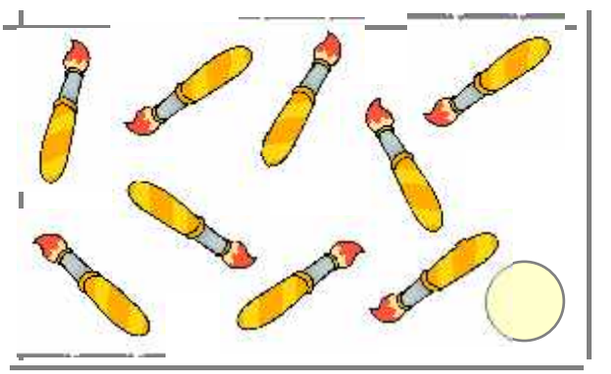

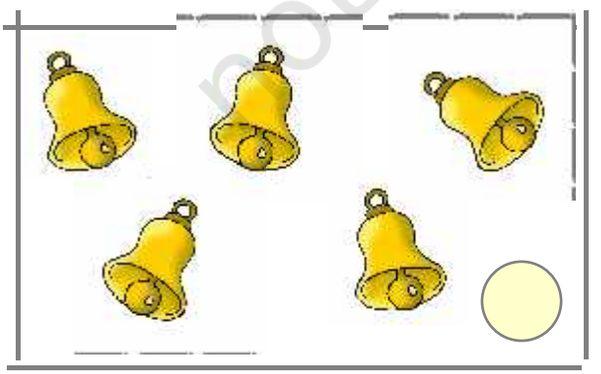

ان چیزوں کے نام لکھئے اور دائرہ میں ان کی تعداد لکھئے۔

© NCERT not to be republished

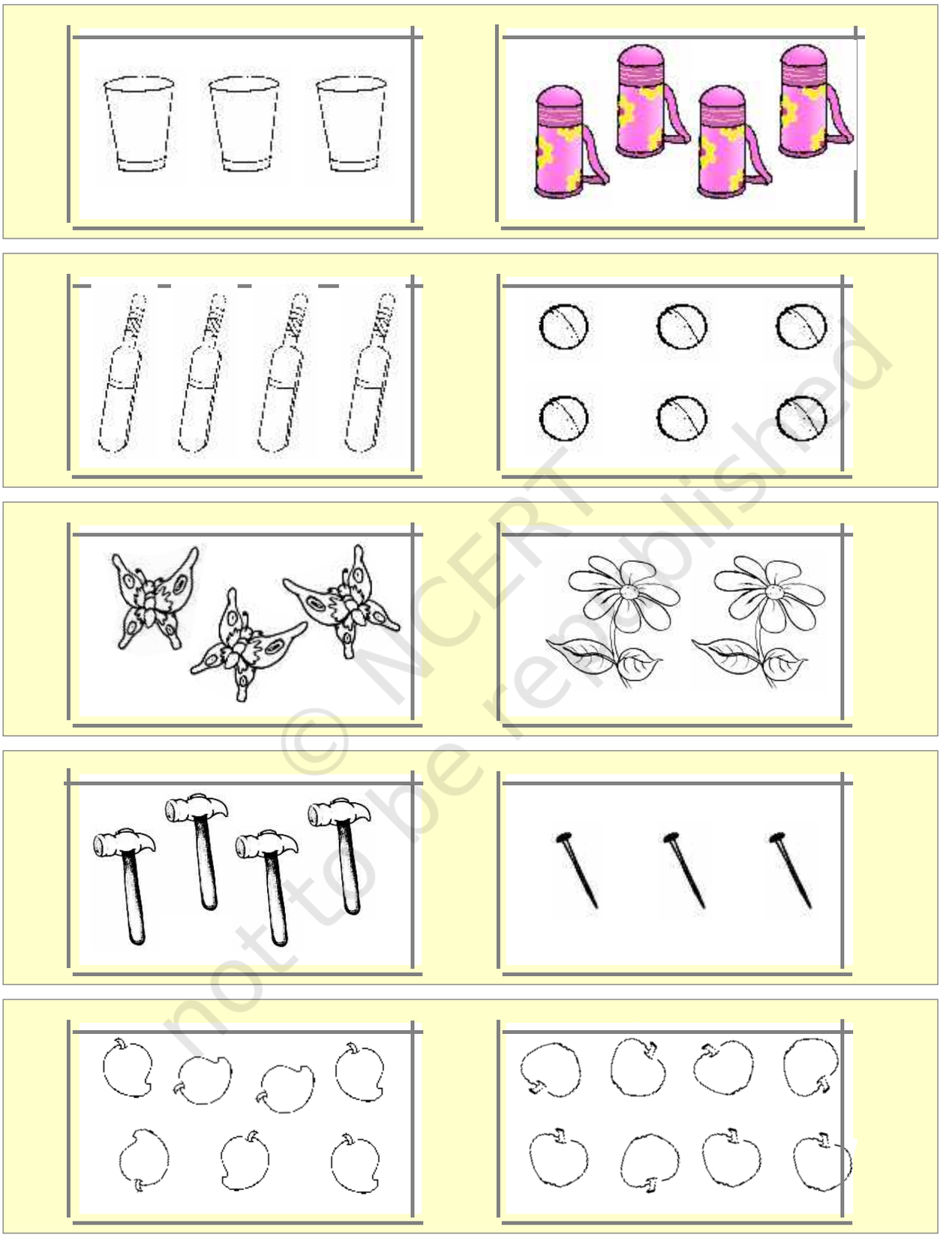

زیادہ چیزوں والے مجموعوں میں رنگ بھریئے۔

© NCERT not to be republished

مجموعوں کو برابر کیجئے۔

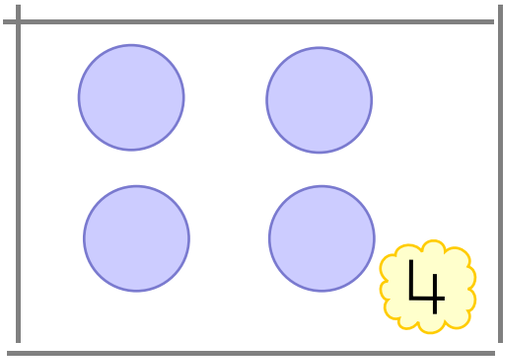

=

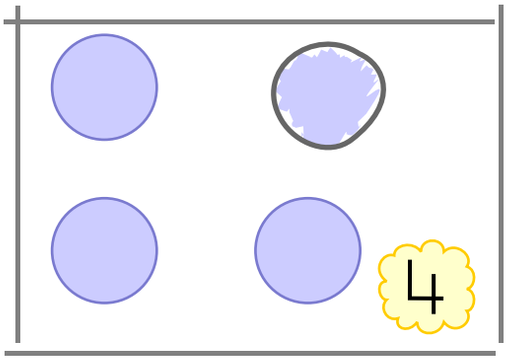

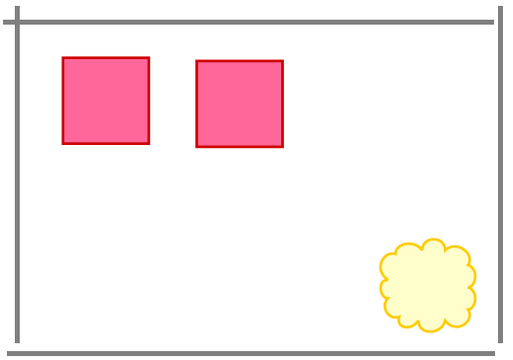

=

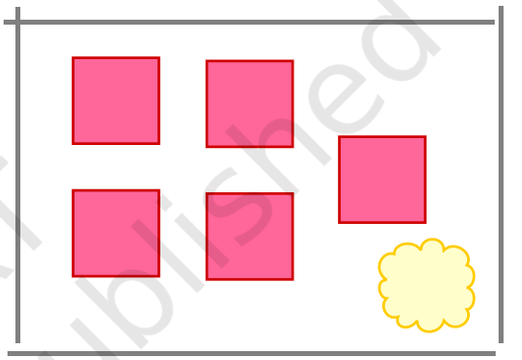

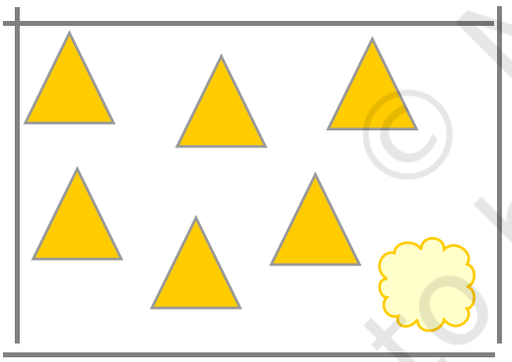

=

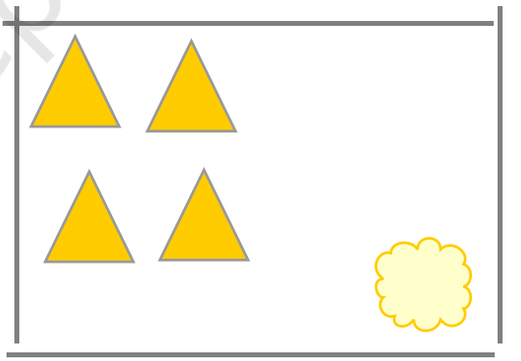

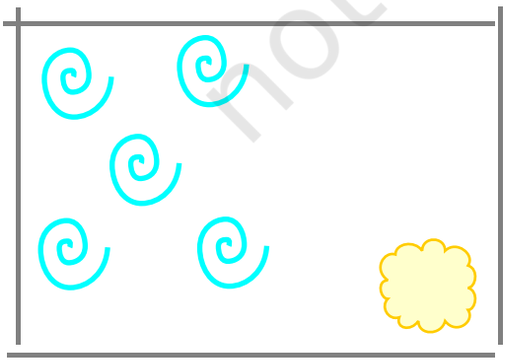

=

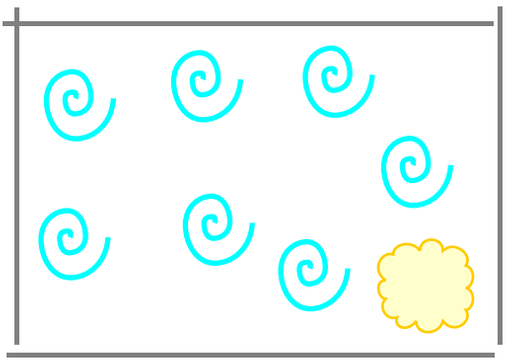

© NCERT not to be republished

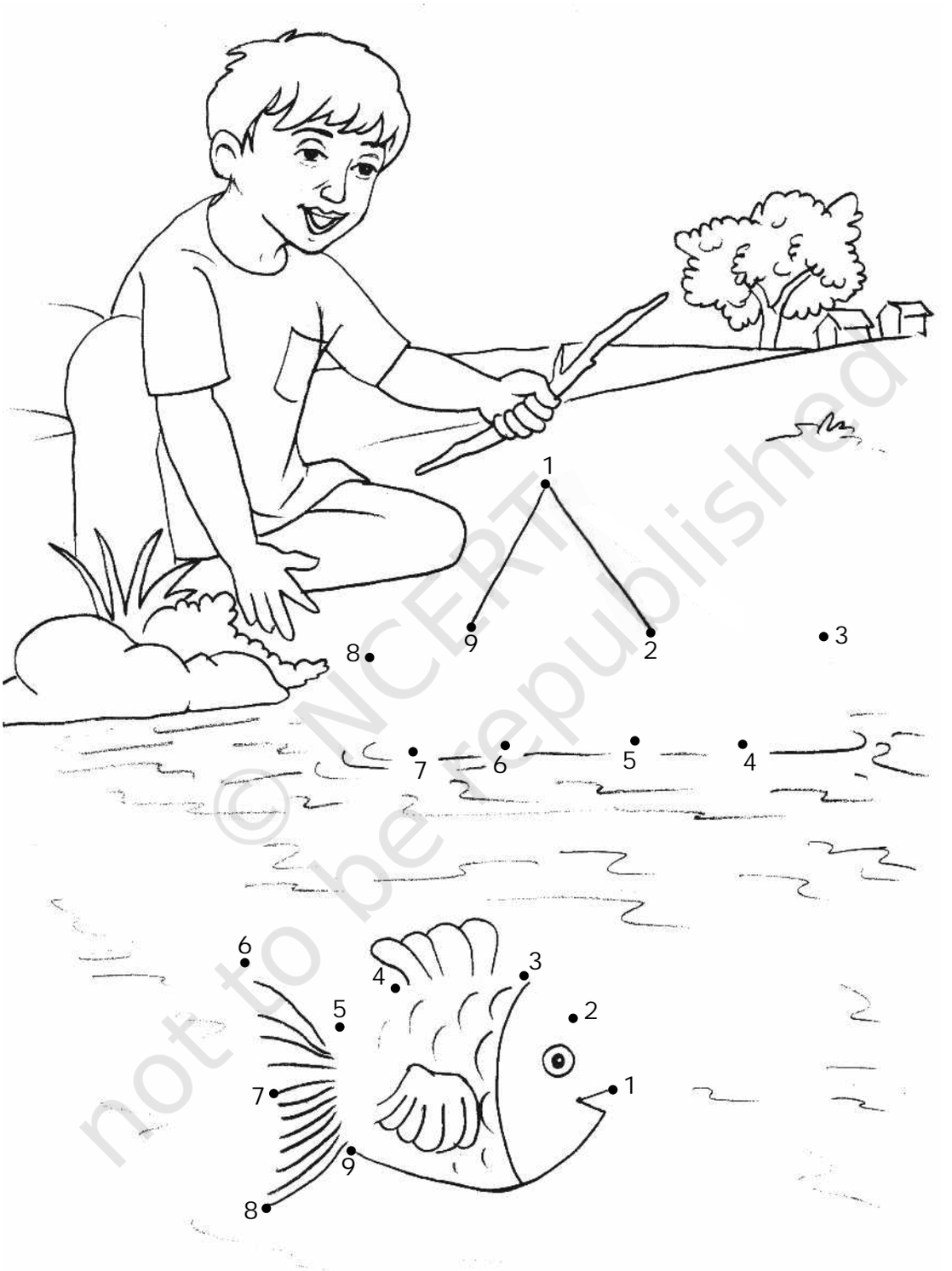

ترتیب سے ملائیے۔

© NCERT not to be republished

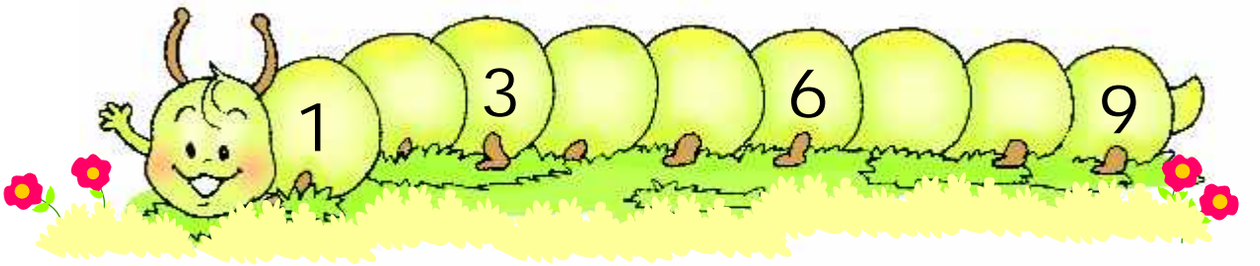

گم شدہ عدد لکھئے۔

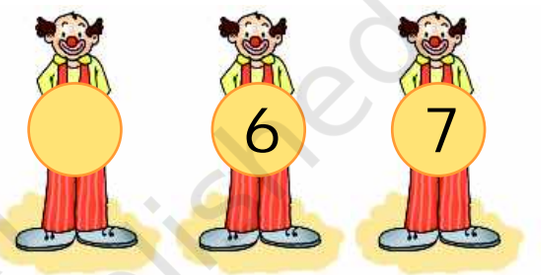

6 سے پہلے کیا آتا ہے؟

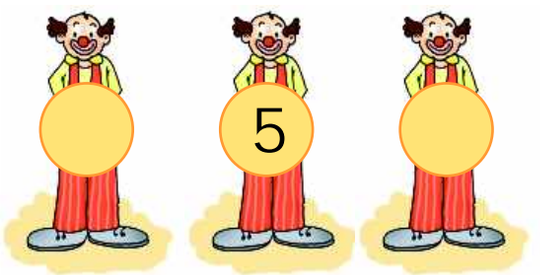

5 سے پہلے اور 5 کے بعد کیا آتا ہے؟

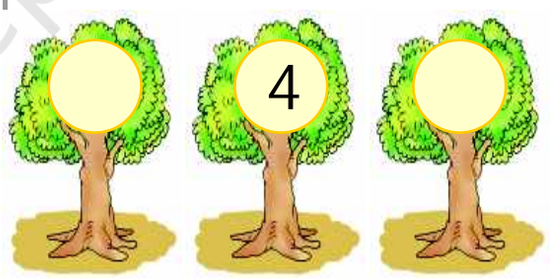

4 سے پہلے اور 4 کے بعد کیا آتا ہے؟

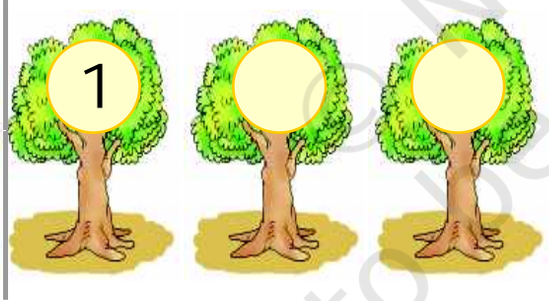

1 کے بعد کیا آتا ہے؟

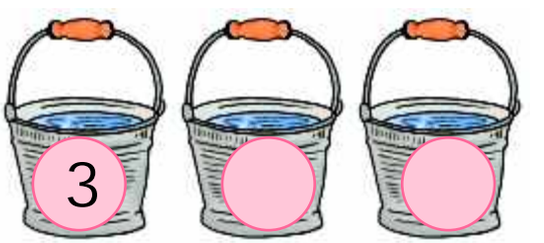

اگلے اعداد کیا ہوں گے؟

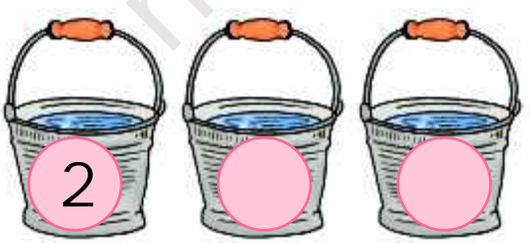

اگلے اعداد کیا ہوں گے؟

© NCERT not to be republished

صفر

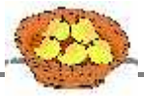

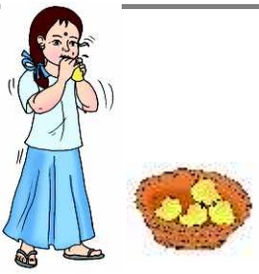

پانچ رسیلے آم
ٹوکری میں رکھے تھے
مالا نے کھایا ایک
بتاؤ کتنے بچے باقی ؟

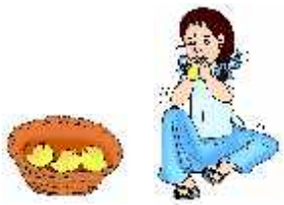

تین رسیلے آم
ٹوکری میں رکھے تھے
مالا نے کھایا ایک
بتاؤ کتنے بچے باقی ؟

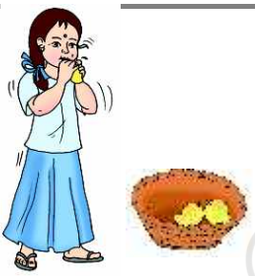

چار رسیلے آم
ٹوکری میں رکھے تھے
مالا نے کھایا ایک
بتاؤ کتنے بچے باقی ؟

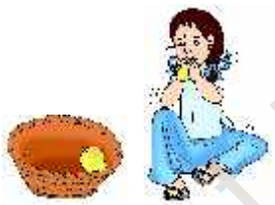

دو رسیلے آم
ٹوکری میں رکھے تھے
مالا نے کھایا ایک
بتاؤ کتنے بچے باقی ؟

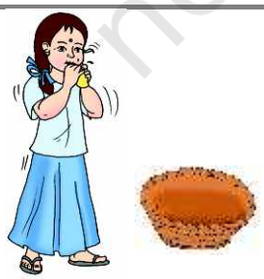

ایک رسیلہ آم
ٹوکری میں رکھا تھا
مالا نے کھایا ایک
بتاؤ کتنے باقی ؟

0

صفر

© NCERT not to be republished

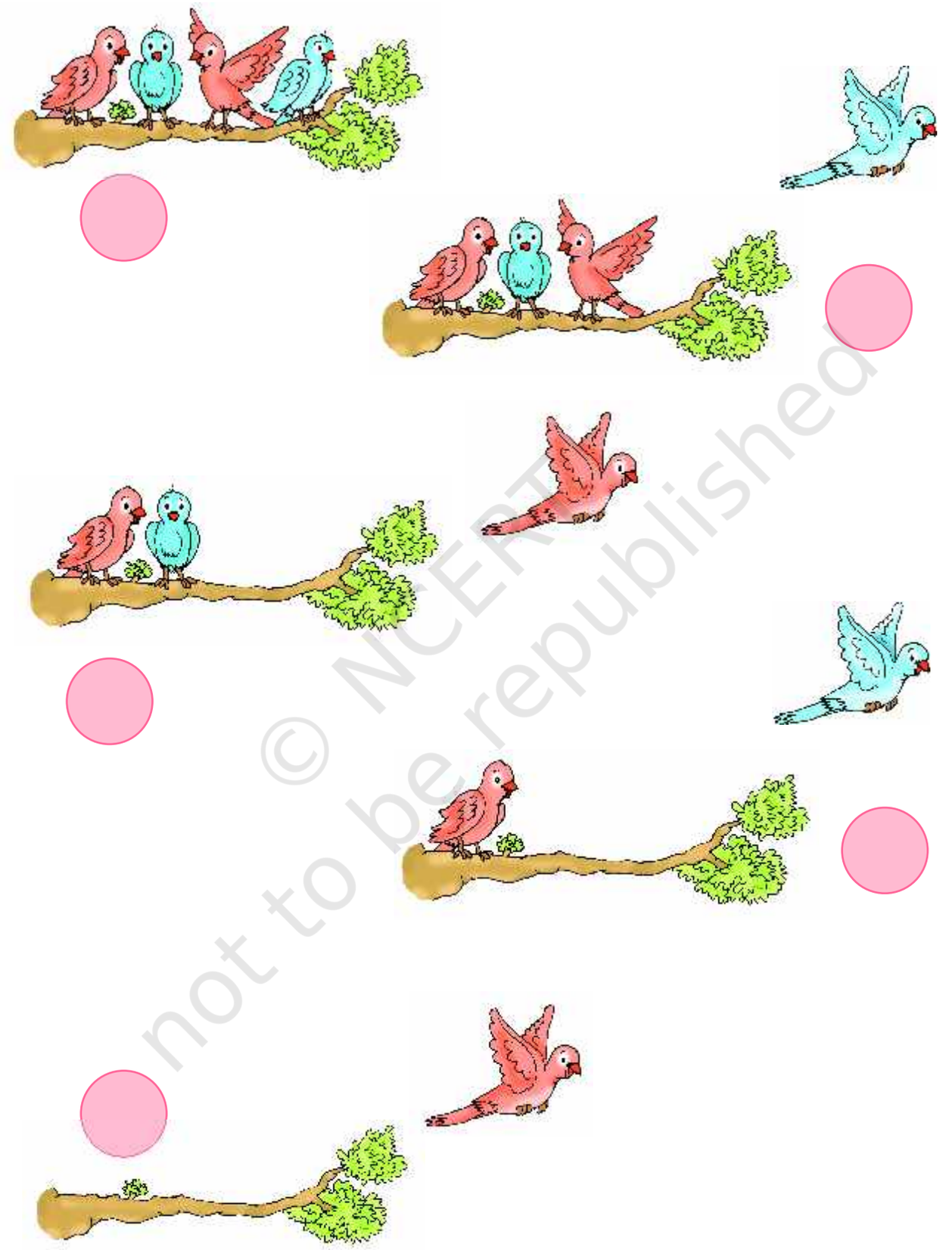

شاخ پر بیٹھی چڑیوں کو گنئے اور عدد لکھئے۔

© NCERT not to be republished

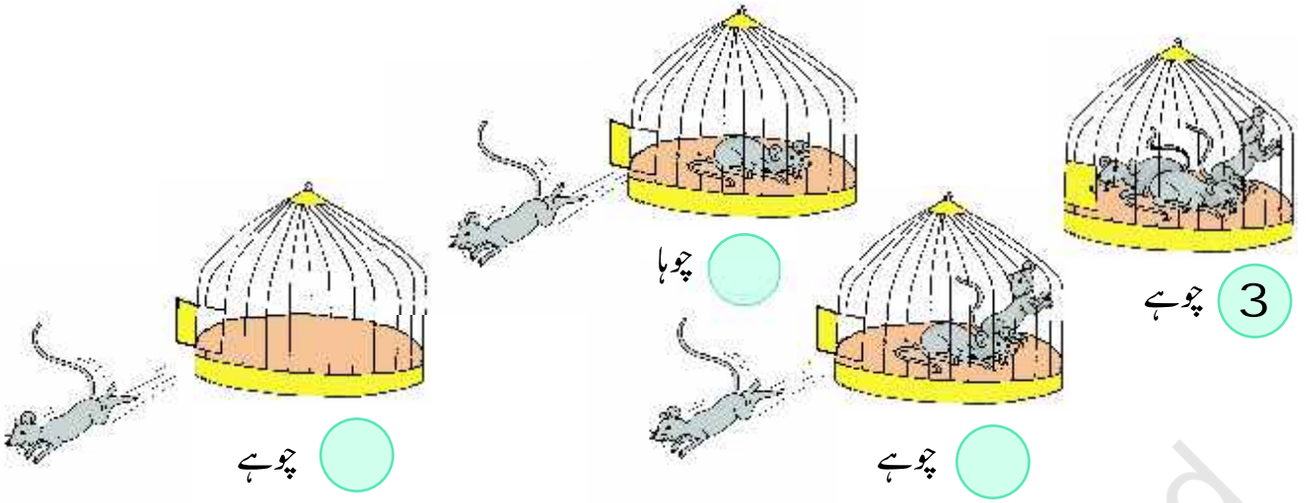

کس پنجڑے میں کتنے چوہے ہیں؟

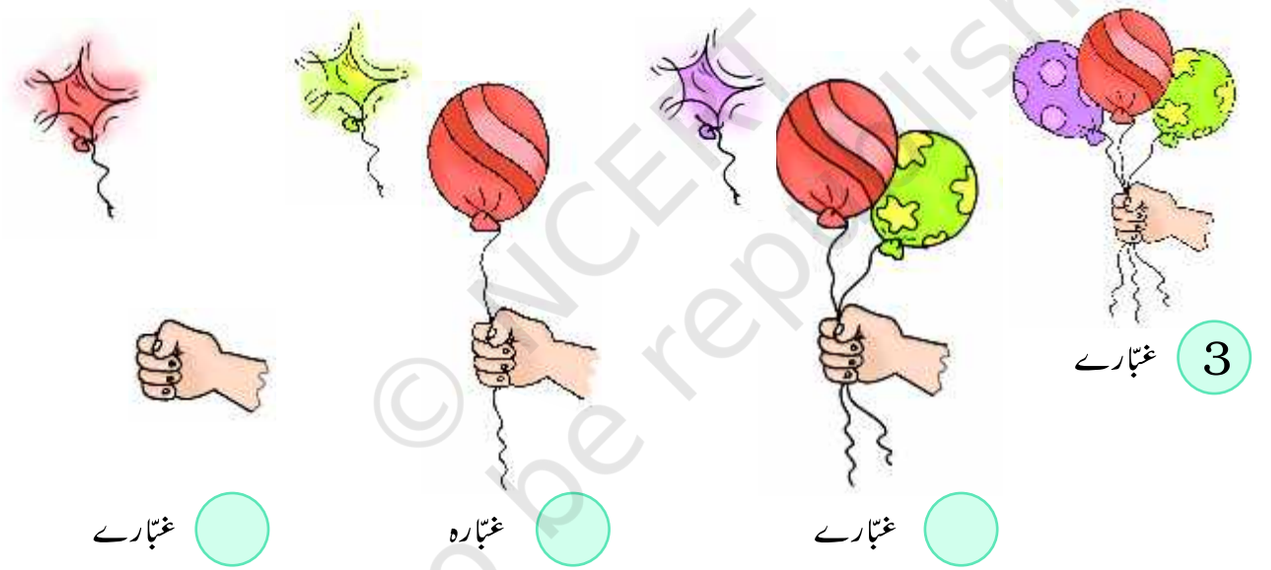

کس ہاتھ میں کتنے غبارے ہیں؟

© NCERT not to be republished